www.isijournal.net

318E

318

E

نام:
نام خانوادگی:
محل امضا:

«اگر دانشگاه اصلاح شود مملکت اصلاح می‌شود.»
امام خمینی (ره)

صبح جمعه
۹۵/۰۲/۱۷

جمهوری اسلامی ایران
وزارت علوم، تحقیقات و فنّاوری
سازمان سنجش آموزش کشور

آزمون ورودی دوره‌های کارشناسی‌ارشد ناپیوستهٔ داخل ـ سال ۱۳۹۵

مهندسی صنایع ـ کد ۱۲۵۹

تعداد سؤال: ۱۸۰ — مدت پاسخگویی: ۲۰۰ دقیقه

عنوان مواد امتحانی، تعداد و شمارهٔ سؤالات

ردیف	مواد امتحانی	تعداد سؤال	از شماره	تا شماره
۱	زبان عمومی و تخصصی(انگلیسی)	۳۰	۱	۳۰
۲	تحقیق در عملیات(۱ و ۲)	۲۰	۳۱	۵۰
۳	تئوری احتمال و آمار مهندسی	۲۰	۵۱	۷۰
۴	دروس تخصصی (طرح‌ریزی واحدهای صنعتی، کنترل کیفیت آماری، برنامه‌ریزی و کنترل پروژه، برنامه‌ریزی و کنترل تولید و موجودی‌ها، اقتصاد مهندسی)	۵۰	۷۱	۱۲۰
۵	ریاضی عمومی(۱ و ۲)	۲۰	۱۲۱	۱۴۰
۶	اقتصاد عمومی(۱ و ۲)	۲۰	۱۴۱	۱۶۰
۷	اصول مدیریت و تئوری سازمان	۲۰	۱۶۱	۱۸۰

این آزمون نمرهٔ منفی دارد.

استفاده از ماشین حساب مجاز نیست.

حق چاپ، تکثیر و انتشار سؤالات به هر روش (الکترونیکی و ...) پس از برگزاری آزمون، برای تمامی اشخاص حقیقی و حقوقی تنها با مجوز این سازمان مجاز می‌باشد و با متخلفین برابر مقررات رفتار می‌شود.

www.isijournal.net

زبان عمومی و تخصصی(انگلیسی):

PART A: Vocabulary
Directions: Choose the word or phrase (1), (2), (3), or (4) that best completes the blank. Then mark the correct choice on your answer sheet.

1- **That ---------- car has none of the features, like power windows and steering, that make modern cars so great.**
1) antiquated 2) superficial 3) aesthetic 4) hazardous

2- **With several agencies regulating the reports, it was difficult for the accused to argue against its ----------.**
1) infamy 2) relevance 3) veracity 4) anticipation

3- **Since Jack did not want a speeding ticket, he tried to ---------- the police officer by giving her a compliment.**
1) convict 2) appease 3) reinforce 4) escape

4- **Trudy studied harder, but there was only ---------- improvement in her grades, so she agreed to get a tutor.**
1) marginal 2) commonplace 3) monotonous 4) unbearable

5- **Living apes—chimpanzees, gorillas, orangutans, gibbons and siamangs—and humans share a constellation of ---------- that set them apart from other primates.**
1) demands 2) certainties 3) disciplines 4) traits

6- **Have you ever noticed how a coin at the bottom of a swimming pool seems to wobble? This occurs because the water in the pool bends the path of light ---------- from the coin.**
1) generated 2) recognized 3) reflected 4) differentiated

7- **Publicly available Web services (e.g. Google, InfoSeek, Northernlight and AltaVista) ---------- various techniques to speed up and refine their searches.**
1) specify 2) capture 3) determine 4) employ

8- **Owing to the protests of the Dominicans and other regulars, the book was prohibited in 1760, but the second part was issued ---------- in 1768.**
1) meticulously 2) superstitiously 3) profoundly 4) recklessly

9- **While admissions offices do admit many students with similar profiles, a college is still a ---------- and diverse community.**
1) mundane 2) controversial 3) anonymous 4) heterogeneous

10- **Despite the security, the thief's ability to break into the museum without being caught remains an ---------- to the police.**
1) infection 2) enigma 3) illusion 4) authorization

PART B: Cloze Passage
Directions: Read the following passage and decide which choice (1), (2), (3), or (4) best fits each space. Then mark the correct choice on your answer sheet.

Thunder is caused by lightning, which is essentially a stream of electrons flowing between or within clouds or between a cloud and the ground. The air surrounding the electron stream becomes (11) -------- hot—up to 50,000 degrees Fahrenheit— that it forms a resonating tube of partial vacuum (12) ---------- the lightning's path. The nearby air rapidly expands and contracts, (13) ---------- the column vibrate like a tubular drumhead (14) ---------- a tremendous *crack*. As the vibrations gradually die out, the

www.isijournal.net

sound echoes and reverberates, generating the rumbling (15) ---------- thunder. We can hear the booms from great distances, 10 or more miles from the lightning that caused them.

11-	1) very	2) so	3) too	4) enough
12-	1) surrounding	2) surrounds	3) that surround	4) and surround
13-	1) that makes	2) and making	3) making	4) it makes
14-	1) produces	2) is produced by	3) and produce	4) and producing
15-	1) it is called	2) is called	3) we call	4) which called

PART C: Reading Comprehension:
***Directions**: Read the following three passages and answer the questions by choosing the best choice (1), (2), (3), or (4). Then mark the correct choice on your answer sheet.*

PASSAGE 1:

Big Bang-Big Crunch (BB-BC) is a novel optimization method that relies on one of the theories of the evolution of the universe. It is similar to the Genetic Algorithm (GA) in respect to creating an initial population randomly. Randomness can be seen as equivalent to the energy dissipation in nature while convergence to a local or global optimum point can be viewed as gravitational attraction. Since energy dissipation creates disorder from ordered particles, randomness is used as a transformation from a converged solution to the birth of totally new solution candidates. The creation of the initial population randomly is called the BB phase. In this phase, the candidate solutions are spread all over the search space in a uniform manner. Since the normal random number generator can produce numbers greater than unity, it is therefore necessary to limit their values in order to keep them in the search space. The BB phase is followed by the BC phase. The BC is a convergence operator that has many inputs but only one output, which can be considered as the center of mass. Here, the term mass refers to the inverse of the fitness function value. After the BC phase, the algorithm must create new members to be used as the BB of the next iteration step. This can be done in various ways, the simplest one being jumping to the first step and creating an initial population.

The algorithm will have no difference than random search method by so doing since latter iterations will not use the knowledge gained from the previous ones; hence, the convergence of such an algorithm will most probably be very low. An optimization algorithm must converge to an optimal point; but, at the same time, in order to be classified as a global algorithm, it must contain certain different points within its search population with a decreasing probability. To be more precise, large amounts of solutions generated by the algorithm must be around the optimal point but the remaining few points in the population bed must be spread across the search space after a certain number of steps. This ratio of solution points around the optimum value to points away from the optimum value must decrease as the number of iterations increases, but, in no case, it could be equal to zero, which means the end of the search. This convergence or the use of the previous knowledge (center of mass) can be accomplished by spreading new off-springs around this center of mass using a normal distribution operation in every

www.isijournal.net

direction where the standard deviation of this normal distribution function decreases as the number of iterations of the algorithm increases.

16- Which random numbers are used by the algorithm?
1) Uniformly transformed numbers
2) Normalized random numbers
3) Normal random numbers greater than unity
4) Numbers lower than one

17- BB and BC phases respectively resemble ----------.
1) energy dissipation – gravitational attraction
2) genetic algorithm – central mass theorem
3) randomness – congruence
4) random search – fitness function

18- When does the search procedure terminate?
1) In no case
2) If the distance between solution points decreases
3) If the ratio of the solution population decreases
4) If the ratio of the solution points close to optimum and far from it tend to be zero

19- What is the use of center of mass?
1) A check point for standard deviations of the solutions
2) The previous knowledge for spreading solutions
3) Controlling the populations in each iteration
4) Generating random solutions

20- According to the text, which of the following statements is true about BB and BC phases?
1) BB phase ends when a center of mass is identified and the BC phase ends after convergence.
2) BB phase is run only once but the BS phase is repeated.
3) They are iteratively executed.
4) The BB phase iterations depend on the BC phase.

PASSAGE 2:

Human errors in numerical data entry can lead to serious consequences but it is difficult to predict those errors because mechanisms of human errors vary and no contextual clues are available. Using data mining techniques to classify multi-channel electroencephalographs (EEG) into normal and error-related states is potentially an effective solution to predict errors in numerical data entry, but its predictive power to accuracy of final motor execution is limited.

Although multi-channel EEG was informative for functional changes in different cortical areas and for motor accuracy, analyzing EEG is an inherently challenging task. EEG patterns associated with severe abnormality, e.g., epileptic seizure, were sometimes confusing to medical experts and differences between EEG patterns associated with correct responses and errors were far less salient. Moreover, analyzing huge quantity of EEG, the majority of which may be irrelevant, is a tedious process. Finally, EEG responses are susceptible to artifacts, e.g., muscular artifacts due to eye movements, noise, and subject-dependent EEG characteristics. Those challenges call for

www.isijournal.net

a robust methodology to recognize mental states and identify functional changes by analyzing multi-channel EEG.

To better predict human errors, a computational behaviour model that involves conceptual, cognitive and motor processes may provide extra information from a top-down direction. In reality, an integrated error prediction system might be embedded in safety critical systems as online buffering mechanisms for checking suspicious data entry. Critical control systems such as nuclear power plants or missile launching systems may store suspicious data entries in buffers without executing them immediately. The system may use 300-millisecond lead time to complete classification of user inputs and decide whether they should be executed immediately. Suspicious inputs should not be executed before validation by the operator or system supervisors. An integrated system that combines real-time behavioral modeling outputs and psychophysiological measurements can be applied to predict abnormal EEG patterns. Such a system can either halt users' inputs for further confirmation or elevate the system's automation level to reduce users' workload.

21- Which of the following CANNOT justify that EEG pattern recognition is challenging?
1) Huge quantity of irrelevant data must be analyzed.
2) Functional changes happen in cortical areas.
3) Correct responses are mixed with errors.
4) Data are susceptible to artifacts.

22- What does the author mean by top-down direction of information?
1) Breaking down the information from a whole into detail
2) Arranging information in order
3) Linking elements of information to form a concept
4) Extra information can be obtained

23- According to the text, which of the following statements is true?
1) Predictive power of data mining for EEG classification is limited.
2) Data mining cannot be used effectively for error prediction.
3) Data mining doesn't have the potential to categorize EGG states.
4) The accuracy of data mining is limited to motor execution.

24- In computational behavior model, susceptible data are ----------.
1) released after checking by the operator
2) stored in critical control systems
3) buffered for quick analysis
4) executed immediately

25- What can be the best title for the passage?
1) Data mining techniques for human error prediction
2) Applications of behavioral modelling
3) Multi-channel EEG error classification
4) Human error prediction in numerical data entry

PASSAGE 3:

Cold storage, or refrigeration, is keeping food at temperatures between 32 and 45 degrees F in order to delay the growth of microorganisms–bacteria, molds, and yeast—that cause food to spoil. Refrigeration produces few changes in food, so meats, fish,

www.isijournal.net

www.isijournal.net

eggs, milks, fruits, and vegetables keep their original flavor, color, and nutrition. Before artificial refrigeration was invented, people stored perishable food with ice or snow to lengthen its storage time. Preserving food by keeping it in an ice-filled pit is a 4,000 year-old art. Cold storage areas were built in basements, cellars, or caves, lined with wood or straw, and packed with ice. The ice was transported from mountains, or harvested from local lakes or rivers, and delivered in large blocks to homes and businesses.

Artificial refrigeration is the process of removing heat from a substance, container, or enclosed area, to lower its temperature. The heat is moved from the inside of the container to the outside. A refrigerator uses the evaporation of a volatile liquid, or refrigerant, to absorb heat. In most types of refrigerators, the refrigerant is compressed, pumped through a pipe, and allowed to vaporize. As the liquid turns to vapor, it loses heat and gets colder because the molecules of vapor use energy to leave the liquid. The molecules left behind have less energy and so the liquid becomes colder. Thus, the air inside the refrigerator is chilled.

Scientists and inventors from around the world developed artificial refrigeration during the eighteenth and nineteenth centuries. William Cullen demonstrated artificial refrigeration in Scotland in 1748, when he let ethyl ether boil into a partial vacuum. In 1805, American inventor Oliver Evans designed the first refrigeration machine that used vapor instead of liquid. In 1842, physician John Gorrie used Evans's design to create an air-cooling apparatus to treat yellow-fever patients in a Florida hospital. Gorrie later left his medical practice and experimented with ice making, and in 1851 he was granted the first U.S. patent for mechanical refrigeration. In the same year, an Australian printer, James Harrison, built an ether refrigerator after noticing that when he cleaned his type with ether it became very cold as the ether evaporated. Five years later, Harrison introduced vapor-compression refrigeration to the brewing and meatpacking industries.

26- What is the main reason that people developed methods of refrigeration?

1) They needed a use for the ice that formed on lakes and rivers.
2) They wanted to improve the flavor and nutritional value of food.
3) They needed to slow the natural processes that cause food to spoil.
4) They wanted to expand the production of certain industries.

27- What can be inferred from paragraph 1 about cold storage before the invention of artificial refrigeration?

1) It required a container made of metal or wood.
2) It was dependent on a source of ice or snow.
3) It was not a safe method of preserving meat.
4) It kept food cold for only about a week.

28- Artificial refrigeration involves all of the following processes EXCEPT ----------.

1) the transfer of heat from one place to another
2) the pumping of water vapor through a pipe
3) the rapid expansion of certain gases
4) the evaporation of a volatile liquid

www.isijournal.net

www.isijournal.net

29- Which sentence below best expresses the essential information in the underlined sentence in paragraph 2?

1) It takes a lot of energy to transform a liquid into a vapor, especially when the vapor loses heat.
2) When kinetic energy is changed to heat energy, liquid molecules turn into vapor molecules.
3) Some gases expand rapidly and give off energy when they encounter a very cold liquid.
4) During evaporation, the vapor molecules use energy, and the liquid becomes colder.

30- According to the passage, who was the first person to use artificial refrigeration for a practical purpose?

1) John Gorrie
2) William Cullen
3) Adolphus Busch
4) Oliver Evans

www.isijournal.net

تحقیق در عملیات(۱ و ۲):

۳۱- مُدل ریاضی زیر را درنظربگیرید:

$$f(\alpha) = \max\ x$$
$$\text{st.}\quad x \le ۱$$
$$\alpha x \le ۰$$
$$x \ge ۰$$

α یک عدد حقیقی غیرمنفی می‌باشد. حلّ بهینهٔ این مدل به‌ازای $\alpha = ۰$ چیست؟ ($f(\alpha = ۰)$)

در مقدار α اندکی اختلال ایجادمی‌شود و مقدار آن از $\alpha = ۰$ به $\alpha = \varepsilon$ (ε یک عدد مثبت بسیارکوچک می‌باشد) تغییر می‌یابد. در این صورت مقدار تابع هدف چه خواهد شد؟ ($f(\alpha = \varepsilon)$)

۱) $f(\alpha = ۰) = ۱\ ,\ f(\alpha = \varepsilon) = ۱$

۲) $f(\alpha = ۰) = ۱\ ,\ f(\alpha = \varepsilon) = ۰$

۳) $f(\alpha = ۰) = ۰\ ,\ f(\alpha = \varepsilon) = ۱$

۴) $f(\alpha = ۰) = ۰\ ,\ f(\alpha = \varepsilon) = \varepsilon$

۳۲- جدول نهایی سیمپلکس را برای یک مسئلهٔ برنامه‌ریزی خطی به‌صورت **min** درنظربگیرید:

	$x_۰$	$x_۱$	$x_۲$	$x_۳$	$S_۱$	$S_۲$	$S_۳$	R.H.S
$x_۰$	−۱	۰	۰	۰	۱	۳	۲	۰
$x_۱$	۰	۱	۰	۰	۴	−۵	۷	۸
$x_۲$	۰	۰	۱	۰	−۲	۴	−۲	−۲۰
$x_۳$	۰	۰	۰	۱	۱	−۳	۲	۲

درصورتی‌که $\theta > ۰$ باشد و از روش **Dual-Simplex** استفاده‌شود، مقدار تابع‌هدف در جدول بعدی سیمپلکس چه خواهد بود؟

۱) $x_۰ = \theta - ۱$

۲) $x_۰ = \frac{\theta}{۲}$

۳) $x_۰ = \theta$

۴) $x_۰ = -\theta$

www.isijournal.net

۳۳- مجموعهٔ محدودیت‌های $AX \geq b$ را درنظربگیرید؛ که در آن A یک ماتریس $m \times n$ می‌باشد، به گونه‌ای که $m > n$ است. درعین‌حال می‌دانیم که رتبهٔ ماتریس A برابر n می‌باشد $(r(A) = n)$. ماتریس A و b به ترتیب زیر تجزیه شده‌اند:

$$A = \begin{bmatrix} A_1 \\ A_2 \end{bmatrix} \begin{matrix} \text{سطر} & n \\ \text{سطر} & (m-n) \end{matrix} \qquad b = \begin{bmatrix} b_1 \\ b_2 \end{bmatrix} \begin{matrix} \text{سطر} & n \\ \text{سطر} & (m-n) \end{matrix}$$

نقطهٔ مفروض X_0 با وقوع کدام شرایط، یک گوشه از فضای جواب خواهد بود؟

۱) $A_1X_0 \geq b_1 \quad , \quad A_2X_0 = b_2 \quad , \quad r(A_1) < n$

۲) $A_1X_0 \geq b_1 \quad , \quad A_2X_0 \geq b_2 \quad , \quad r(A_1) < n$

۳) $A_1X_0 = b_1 \quad , \quad A_2X_0 \geq b_2 \quad , \quad r(A_1) = n$

۴) $A_1X_0 = b_1 \quad , \quad A_2X_0 = b_2 \quad , \quad r(A_1) = n$

۳۴- تابع زیر را در نظر بگیرید:

$$f(x_1, x_2) = (\alpha^2 - 1)x_1^2 + 2\beta x_1 x_2 + x_2^2$$

تحت کدام یک از شرایط زیر، نقطهٔ اکسترم به‌دست‌آمده برای این تابع، می‌تواند نقطهٔ min باشد؟

۱) $\alpha > 1 \quad , \quad \alpha^2 - \beta^2 < 1$

۲) $\alpha > 1 \quad , \quad \beta > 1$

۳) $(\alpha^2 - 1)\beta > 0$

۴) $\alpha > \beta$

۳۵- در یک مسئلهٔ می‌نیمم‌کردن که جواب پایهٔ بهینهٔ آن در اختیار است، اگر بردار ضرایب تابع‌هدف (C) در جهت (C') تغییر کند؛ گزینهٔ درست کدام است؟

۱) اگر $C_B B^{-1} A_j - C_j$ برای تمام jها مثبت باشد، آنگاه حتماً باید $C'_B B^{-1} A_j - C'_j$ برای تمام jها مثبت باشد، تا برای حرکت با هر اندازه‌ای در جهت C'، جواب بهینه باقی بماند.

۲) اگر گام حرکت روی جهت C' کوچک‌تر از $\min\left\{\frac{C_B B^{-1} A_j - C_j}{C'_B B^{-1} A_j - C'_j}\right\}$ باشد، جواب بهینه تغییر نمی‌کند.

۳) اگر $C'_B B^{-1} A_j - C'_j$ برای تمام jها مثبت باشد، برای هر اندازه حرکت در جهت C'، جواب بهینه باقی می‌ماند.

۴) اگر $C'_B B^{-1} A_j - C'_j$ برای تمام jها؛ کوچک‌تر یا مساوی صفر باشد، با کوچک‌ترین حرکت در جهت C'، بهینگی به‌هم‌خواهد خورد.

www.isijournal.net

www.isijournal.net

۳۶- مُدل برنامه‌ریزی حمل‌ونقل با هزینه‌ها و مقادیر عرضه و تقاضای زیر را درنظربگیرید:

اگر در حل اولیه که با روش گوشهٔ شمال غربی به‌دست‌آمده است، x_{13}، اولین کاندید ورود به پایه باشد، ضریب هزینهٔ آن یعنی (۱) چقدر باید افزایش یابد، تا متغیر بعدی هم کاندید ورود به پایه شود؟

مبدأ \ مقصد	۱	۲	۳	عرضه
۱	۱	۲	۱	۲۰
۲	۰	۴	۵	۴۰
۳	۲	۳	۳	۳۰
تقاضا	۳۰	۲۰	۲۰	

۱) ۵

۲) ۳

۳) ۲

۴) ۱

۳۷- مدل غیرخطی زیر را درنظربگیرید. معادل خطی این مدل کدام است؟

(در این مدل توابع f، g و h_i , $i=1,\dots,m$ توابع خطی‌اند)

$$\text{Max } Z = |f(x) - g(x)|$$
$$h_i(x) \le b_i \quad , i = 1,2,\dots,m$$
$$x \ge 0$$

M: عدد بسیاربزرگ، δ: متغیر صفر و یک، x: بردار متغیرهای تصمیم

۱)
$$\begin{aligned} &\text{Min } Z = y \\ &\text{s.t.} \quad y \le f(x) - g(x) + M\delta \\ &\qquad y \le g(x) - f(x) + M(1-\delta) \\ &\qquad h_i(x) \le b_i \ , \ \forall i = 1,\dots,m \end{aligned}$$

۲)
$$\begin{aligned} &\text{Min } Z = y \\ &\text{s.t.} \quad y \ge f(x) - g(x) \\ &\qquad y \ge g(x) - f(x) \\ &\qquad h_i(x) \le b_i \ , \ \forall i = 1,\dots,m \end{aligned}$$

۳)
$$\begin{aligned} &\text{Max } Z = y \\ &\text{s.t.} \quad y \ge f(x) - g(x) \\ &\qquad y \ge g(x) - f(x) \\ &\qquad h_i(x) \le b_i \ , \ \forall i = 1,\dots,m \end{aligned}$$

۴)
$$\begin{aligned} &\text{Max } Z = y \\ &\text{s.t.} \quad y \le f(x) - g(x) + M\delta \\ &\qquad y \le g(x) - f(x) + M(1-\delta) \\ &\qquad h_i(x) \le b_i \ , \ \forall i = 1,\dots,m \end{aligned}$$

www.isijournal.net

www.isijournal.net

۳۸- مسئلهٔ برنامه‌ریزی خطی زیر و جدول بهینهٔ سیمپلکس مربوط به آن را درنظربگیرید. ضریب متغیر x_1 در تابع هدف (C_1) در چه محدوده‌ای می‌تواند تغییرکند، به‌طوری‌که مسئله همچنان بهینه باقی بماند؟

$$\text{Max } Z = 3x_1 + 9x_2$$
$$\text{s.t.} \quad x_1 + 4x_2 \le 8$$
$$x_1 + 2x_2 \le 4$$
$$x_1, x_2 \ge 0$$

	x_1	x_2	x_3	x_4	b
x_2	0	1	$\frac{1}{2}$	$-\frac{1}{2}$	2
x_1	1	0	-1	2	0
Z	0	0	$\frac{3}{2}$	$\frac{3}{2}$	18

۱) $3 \le C_1 \le 5$

۲) $\frac{7}{2} \le C_1 \le 5$

۳) $\frac{3}{2} \le C_1 \le \frac{9}{2}$

۴) $\frac{5}{2} \le C_1 \le \frac{7}{2}$

۳۹- اگر جدول زیر، یکی از جداول حل مسئله به روش سیمپلکس باشد، آنگاه کدام گزینه ارائه‌دهندهٔ یک جهت رأسی است؟

	x_1	x_2	x_3	x_4	x_5	R.H.S
	-1	0	0	-2	0	
x_3	1	0	1	-1	0	2
x_2	1	1	0	0	0	1
x_5	-1	0	0	-2	1	0

۱) $\begin{pmatrix}0\\1\\2\\0\\5\end{pmatrix} + \begin{pmatrix}0\\0\\1\\1\\2\end{pmatrix} x_4$

۲) $\begin{pmatrix}2\\1\\5\\0\\0\end{pmatrix} + \begin{pmatrix}1\\0\\2\\1\\0\end{pmatrix} x_4$

۳) $\begin{pmatrix}0\\1\\2\\0\\5\end{pmatrix} + \begin{pmatrix}0\\0\\-1\\1\\-2\end{pmatrix} x_4$

۴) $\begin{pmatrix}2\\1\\5\\0\\0\end{pmatrix} + \begin{pmatrix}-1\\0\\-2\\1\\0\end{pmatrix} x_4$

۴۰- فرض‌کنید یک مسئلهٔ LP با تابع‌هدف Max و دو محدودیت $\ge$ با روش سیمپلکس دوگان حل‌شده و جدول بهینهٔ زیر حاصل‌شده‌است. اگر y_2، برابر دومین متغیر دوگان و L_1 برابر متغیر کمکی اولین محدودیت دوگان باشد، آنگاه:

	x_1	x_2	x_3	S_1	S_2	R.H.S
-Z	-2	0	-1	0	-3	
S_1	2	0	1	1	-2	5
x_2	-1	1	3	0	3	10

۱) $L_1 = 2 \ , \ y_2 = 3$

۲) $L_1 = 2 \ , \ y_2 = -3$

۳) $L_1 = -2 \ , \ y_2 = 3$

۴) $L_1 \ , \ y_2 = -3$ از روی جدول قابل تشخیص نیست.

www.isijournal.net

www.isijournal.net

۴۱- تابع زیر را در نظر بگیرید:

$$f(x) = x_1^3 + x_2^3 - 3x_1x_2$$
$$0 \le x_1 \le 2 \quad , \quad 0 \le x_2 \le 2$$

در مورد این تابع، گزینهٔ صحیح کدام است؟

۱) تابع محدب است و دارای min برابر با (۱،۱) می‌باشد.
۲) تابع مقعر است و دارای max برابر با (۲،۲) می‌باشد.
۳) تابع در فاصلهٔ داده‌شده غیرمحدب می‌باشد و max آن (۲،۲) است.
۴) تابع در فاصلهٔ داده‌شده غیرمحدب می‌باشد و min آن (۰،۰) است.

۴۲- محدودیت‌های مدل (۱) را درنظربگیرید، که در آن‌ها متغیرهای x_1 و x_2 و x_3 همگی صفر و یک هستند.

$$\text{مدل (۱)} \begin{cases} 2x_1 + 3x_2 - 4x_3 \le 5 \\ x_1 + 2x_2 + x_3 \le 3 \\ x_1, x_2, x_3 = (0,1) \end{cases}$$

ضرایب غیرمنفی k_1 و k_2 را در مدل (۲) درنظربگیرید این مدل به‌صورت زیر نوشته‌شده است:

$$\text{مدل (۲)} \quad k_1(2x_1 + 3x_2 - 4x_3 - 5) + k_2(x_1 + 2x_2 + x_3 - 3) \le 0$$

در این وضعیت، گزینهٔ صحیح، کدام است؟

۱) این دو مدل قابل مقایسه نمی‌باشند و هر یک مجموعهٔ حل‌های قابل‌قبول خود را دارند.
۲) مجموعهٔ حل‌های قابل‌قبول مدل ۱ همواره زیر مجموعهٔ حل‌های قابل‌قبول مدل ۲ می‌باشند.
۳) تمامی حل‌های قابل‌قبول مدل ۱، حل قابل‌قبول مدل ۲ نیز هستند.
۴) حتی اگر مدل ۱ غیرقابل‌قبول هم باشد، مدل ۲ حل قابل‌قبول خواهد داشت.

۴۳- مدل برنامه‌ریزی صفر و یک زیر را درنظربگیرید:

$$\min \quad x_0 = \sum_{i=1}^{n}\sum_{j=1}^{n} C_{ij} \cdot x_{ij}$$

$$\text{s.t.} \quad \sum_{i=1}^{n} x_{ij} = 1$$

$$\sum_{j=1}^{n} x_{ij} = 1$$

$$x_{ij} = (0,1) \quad \forall i,j$$

اگر ضریب تابع‌هدف C_{ij} به مقدار جدید $C_{ij} + \alpha_i + \beta_j$ (که α_i و β_j مقادیر ثابت می‌باشند) تغییر نماید، مقدار جدید تابع‌هدف (x'_0) کدام است؟

۱) $x'_0 = x_0 + \sum_{i=1}^{n} \frac{1}{\alpha_i} + \sum_{j=1}^{n} \frac{1}{\beta_j}$

۲) $x'_0 = x_0 + \sum_{i=1}^{n} \alpha_i + \sum_{j=1}^{n} \beta_j$

۳) $x'_0 = \sum_{i=1}^{n}\sum_{j=1}^{n} \alpha_i \beta_j x_0$

۴) $x'_0 = x_0$

www.isijournal.net

www.isijournal.net

۴۴- جدول بهینهٔ سیمپلکس یک مدل برنامه‌ریزی خطی با تابع‌هدف داده‌شده به‌صورت زیر است:

	x_0	x_1	x_2	x_3	S_1	S_2	R.H.S
x_0	-1	0	-2	0	$-\frac{1}{5}$	$-\frac{3}{5}$	-17
x_1	0	1	α	0	$\frac{1}{3}$	$-\frac{1}{3}$	$\frac{5}{3}$
x_3	0	0	1	1	$-\frac{1}{5}$	$\frac{2}{5}$	β

S_1 و S_2 متغیرهای خفیف هستند. کدام گزینه نشان‌دهندهٔ α و β است؟ $\max\ x_0 = 3x_1 + x_2 + 4x_3$

۱) $\alpha = -\frac{1}{3}\ ,\ \beta = 3$

۲) $\alpha = 3\ ,\ \beta = \frac{1}{4}$

۳) $\alpha = \frac{5}{3}\ ,\ \beta = \frac{1}{3}$

۴) $\alpha = -\frac{1}{2}\ ,\ \beta = 1$

۴۵- در حلّ بهینهٔ یک مسئلهٔ برنامه‌ریزی خطی داریم:

$$X_B = (x_1, S_2, x_3)$$
$$X_N = (x_2, S_1, S_3)$$
$$C_B = (1, 0, -4)$$
$$C_N = (1, 0, 0)$$
$$B^{-1} = \begin{pmatrix} \frac{1}{3} & 0 & -\frac{2}{3} \\ 0 & 1 & 1 \\ \frac{1}{3} & 0 & \frac{1}{3} \end{pmatrix}$$

x_1، x_2 و x_3 متغیرهای اصلی و S_1، S_2 و S_3 متغیرهای خفیف می‌باشند.

اگر تابع‌هدف را با z و بردار سمت راست محدودیت‌ها را با b نمایش دهیم، کدام گزینه نشان‌دهندهٔ $\frac{\partial z}{\partial b}$ می‌باشد؟

۱) $(-\frac{1}{3}, 2, \frac{2}{3})$

۲) $(\frac{1}{3}, 0, \frac{1}{3})$

۳) $(-1, 0, -2)$

۴) $(2, -1, 1)$

www.isijournal.net

www.isijournal.net

۴۶- جدول نهایی سیمپلکس یک مدل برنامه‌ریزی خطی به صورت زیر می‌باشد:

	z	x_1	x_2	x_3	x_4	x_5	x_6	R.H.S
z	۱	b	c	۰	۰	h	g	−۱۲
x_6	۰	۲	۰	$-\frac{14}{3}$	۰	۱	a	a
x_2	۰	۳	d	۲	۰	$\frac{5}{2}$	۵	۵
x_4	۰	۰	e	f	۱	۲	۰	۰

مسئله دارای سه محدودیت است و تابع‌هدف آن به صورت $\min\ -2x_4 - x_5 - 2x_6$ داده‌شده است. x_1، x_2 و x_3 متغیرهای خفیف می‌باشند. کدام گزینه صحیح است؟

۱) $(\frac{\partial z}{\partial x_5}, \frac{\partial x_2}{\partial x_1}) = (5, 1)$

۲) $(\frac{\partial z}{\partial x_5}, \frac{\partial x_2}{\partial x_1}) = (5, -3)$

۳) $(\frac{\partial z}{\partial x_5}, \frac{\partial x_2}{\partial x_1}) = (-3, 1)$

۴) $(\frac{\partial z}{\partial x_5}, \frac{\partial x_2}{\partial x_1}) = (1, -3)$

۴۷- ماتریس عایدی بازی زیر را درنظربگیرید. استراتژی بهینهٔ بازیکن ۲ کدام است؟

$$\begin{array}{cc} & \text{بازیکن ۲} \\ \text{بازیکن ۱} & \begin{bmatrix} -1 & 0 & 3 & 3 \\ 1 & 1 & 0 & 2 \\ 2 & -2 & 0 & 1 \\ 2 & 3 & 3 & 0 \end{bmatrix} \end{array}$$

۱) $(0, \frac{3}{7}, \frac{1}{7}, \frac{3}{7})$

۲) $(\frac{3}{7}, 0, \frac{3}{7}, \frac{1}{7})$

۳) $(\frac{1}{7}, 0, \frac{3}{7}, \frac{3}{7})$

۴) $(\frac{3}{7}, 0, \frac{1}{7}, \frac{3}{7})$

www.isijournal.net

www.isijournal.net

۴۸- در یک مسئلهٔ برنامه‌ریزی پویا، i اندیس مرحله و β_i نشانگر متغیر وضعیت در ابتدای آن مرحله می‌باشد. $V_i(\beta_i)$ تابع ارزش در مرحلهٔ i ام است. اگر رابطهٔ برگشتی در مرحلهٔ i ام برای مسئله به صورت زیر تعریف شده باشد:

$$V_i(\beta_i)=\max_{0\le x_i\le \frac{\beta_i}{a_i}}\left\{x_i^{k_i}\times V_{i-1}(\beta_i-a_ix_i)\right\}$$

کدام مدل، نمایانگر مسئلهٔ اصلی می‌باشد؟

۱) a_i عدد غیرمنفی؛

$$\max \prod_{i=1}^{n} x_i^{k_i} \quad (k_i\ge 1)$$
$$\text{s.t.} \prod_{i=1}^{n} a_ix_i=b \quad (x_i>0)$$

۲) a_i عدد غیرمنفی؛

$$\max \prod_{i=1}^{n} x_i^{k_i} \quad (k_i\ge 1)$$
$$\text{s.t.} \sum_{i=1}^{n} a_ix_i=b \quad (x_i\ge 0)$$

۳) a_i عدد غیرمنفی؛

$$\max \sum_{i=1}^{n} x_i^{k_i} \quad (k_i\ge 1)$$
$$\text{s.t.} \prod_{i=1}^{n} a_ix_i=b \quad (x_i>0)$$

۴) $a_i\ne 0$ و غیرمنفی؛

$$\max \sum_{i=1}^{n} x_i^{k_i} \quad (k_i\ge 1)$$
$$\text{s.t.} \sum_{i=1}^{n} \frac{x_i}{a_i}=b \quad (x_i\ge 0)$$

۴۹- کدام گزینه، صحیح است؟

۱) اگر در انتهای فاز یک مسئله به روش M، برخی از متغیرهای مصنوعی مقدار غیرصفر داشته باشند، تباهیدگی رخ می‌دهد.

۲) ازلحاظ حجم فضای اشغال‌شده و حجم محاسبات، روش سیمپلکس تجدیدنظرشده بهتر از روش سیمپلکس معمولی است.

۳) موجه‌بودن یک مسئله، تحت تأثیر ضریب تابع‌هدف متغیر پایه‌ای است.

۴) دترمینان ماتریس یک درخت ریشه‌دار، ۱+ یا ۱− می‌باشد.

www.isijournal.net

www.isijournal.net

۵۰- مدل برنامه‌ریزی خطی زیر را درنظربگیرید:

$$\begin{aligned} \text{Max} \quad & x_0 = x_1 - 2x_2 + x_3 \\ \text{s.t.} \quad & x_1 + 2x_2 + 3x_3 \le 12 \\ & 2x_1 + x_2 - x_3 \le 6 \\ & -x_1 + 3x_2 \le 9 \\ & x_1, x_2, x_3 \ge 0 \end{aligned}$$

حلّ بهینهٔ این مدل، کدام است؟

۱) $x_1 = \frac{18}{7}$, $x_2 = 0$, $x_3 = \frac{30}{7}$

۲) $x_1 = \frac{48}{7}$, $x_2 = \frac{30}{7}$, $x_3 = 0$

۳) $x_1 = \frac{18}{7}$, $x_2 = 0$, $x_3 = \frac{48}{7}$

۴) $x_1 = \frac{30}{7}$, $x_2 = 0$, $x_3 = \frac{18}{7}$

تئوری احتمال و آمار مهندسی:

۵۱- فرض‌کنید ۴ ، ۲ ، ۱ ، ۳-، یافته‌های یک نمونهٔ تصادفی از توزیع $N(\theta, \theta^2)$ باشد. برآورد ماکزیمم درستنمایی (MLE) پارامتر θ ، کدام است؟

۱) $\frac{1}{2}(1-\sqrt{31})$

۲) $\frac{1}{2}(\sqrt{31}-1)$

۳) $\sqrt{31}-1$

۴) $1-\sqrt{31}$

۵۲- X و Y دو متغیر تصادفی iid با میانگین برابر با یک و با تابع چگالی با ویژگی زیر را درنظر بگیرید:

$$f(x-t) = f(x \mid x > t), \forall t > 0, \forall x \ge t$$

(f برای مقادیر منفی برابر با صفر است و X و Y پیوسته‌اند.)

تابع چگالی متغیر تصادفی $z = \min(\min(2x, y), y)$ ، برابر کدام است؟

۱) $f_Z(z) = e^{-z}$; $z \ge 0$

۲) $f_Z(z) = \frac{5}{2} e^{-\frac{5}{2}z}$; $z \ge 0$

۳) $f_Z(z) = \frac{3}{2} e^{-\frac{3}{2}z}$; $z \ge 0$

۴) $f_Z(z) = 4e^{-4z}$; $z \ge 0$

www.isijournal.net

www.isijournal.net

۵۳- اگر w یک متغیر تصادفی نامنفی و $z = w^2$ باشد، کدام گزینه بیانگر E(z) است؟(f بیانگر pdf و F بیانگر CDF می‌باشد).

۱) $\int_0^\infty w^2 f_z(w)dw$

۲) $\int_0^\infty z f_w(\sqrt{z})dz$

۳) $\int_0^\infty (1-F_z(w^2))dw$

۴) $\int_0^\infty 2w(1-F_w(w))dw$

۵۴- یک سالن با پنج عدد لامپ به‌طور کامل روشن می‌شود، هر لامپ نیز یک پنجم از محوطهٔ سالن را روشن می‌کند. اگر طول عمر لامپ‌ها، متغیرهای تصادفی نمایی با میانگین ۱۲۰ساعت و مستقل باشند، میانگین مدت‌زمان روشن‌بودن سالن (نه لزوماً روشن‌بودن کامل) تا لحظهٔ رسیدن به خاموشی کامل، کدام است؟

۱) ۱۲۰

۲) ۲۷۴

۳) ۳۰۰

۴) ۶۰۰

۵۵- اگر X متغیر تصادفی نرمال $N(\mu_x = 0/16, \sigma_x^2 = 0/16)$ و $Y = e^X$ ، باشد، واریانس Y ، کدام است؟

۱) $e^{-0/48} - e^{-0/64}$

۲) $e^{0/64} - e^{0/48}$

۳) $e^{0/64} - e^{0/24}$

۴) $e^{0/32} - e^{0/24}$

۵۶- چند زیرمجموعهٔ ۵ عضوی از مجموعهٔ $\{1,2,3,4,5,6,7,8,9,10,11,12\}$ وجود دارد؛ که مجموع هیچ دو عضوی از آن، برابر یازده (۱۱) نیست؟

۱) ۱۰۲

۲) ۱۹۵

۳) ۲۴۵

۴) ۲۷۲

www.isijournal.net

www.isijournal.net

۵۷- یک ردیف از کتابخانه‌ای به ۴ قسمت تقسیم‌شده است. به چند طریق می‌توان ۲۰ کتاب متفاوت را در این ردیف قرار داد، به‌طوری‌که در قفسه‌های اول، دوم، سوم و چهارم به‌ترتیب حداقل ۲، ۳، ۵ و ۳ کتاب قرار گیرد؟

۱) $\binom{۱۰}{۷} ۲۰!$

۲) $\binom{۲۳}{۲۰}$

۳) $\binom{۱۰}{۷}$

۴) $۲۰!$

۵۸- احتمال آنکه مجموع دو عدد تصادفی که هریک از آن‌ها بین صفر و یک می‌باشند، از یک بیشتر نبوده و حاصل‌ضرب آن‌ها از $\frac{۲}{۹}$ کوچکتر باشد، چقدر است؟

۱) $\frac{۱}{۳}$

۲) $\frac{۲}{۹}$

۳) $\mathrm{Ln}۲$

۴) $\frac{۱}{۳}+\frac{۲}{۹}\mathrm{Ln}۲$

۵۹- ۵۰ درصد از تولیدات کارخانه‌ای معیوب است. تولیدات قبل از ورود به بازار از فیلتری عبور می‌کنند که بیست درصد تولیدات معیوب را سالم و بیست درصد تولیدات سالم را معیوب نشان‌می‌دهد. چند درصد تولیدات واردشده به بازار، معیوب است؟

۱) ۱۰

۲) ۲۰

۳) ۴۰

۴) ۵۰

www.isijournal.net

www.isijournal.net

۶۰- در یک بخش تولیدی، دستگاهی قرار دارد که هرماه از لحاظ دو حالت سالمی و خرابی، تغییر وضعیت می‌دهد. به‌این معنی که اگر دستگاه در هر ماه خراب باشد، بلافاصله تعمیرشده و به حالت سالم بازگردانده می‌شود؛ ولی با احتمال ۰/۱، در ماه بعد دوباره خراب می‌شود؛ و با احتمال ۰/۹ سالم می‌ماند. درصورتی‌که در هر ماه دستگاه سالم باشد، احتمال اینکه در ماه بعد دستگاه سالم بماند ۰/۸، و احتمال خرابی آن ۰/۲ است. در صورتی‌که وضعیت دستگاه در هر ماه فقط وابسته به وضعیت آن در ماه گذشته باشد، احتمال اینکه برای سه ماه آینده، با دو خرابی روبه‌رو شویم، چقدر است؟ (با این فرض که دستگاه در این ماه سالم بوده است)

۱) $\binom{3}{2}(0/2)^2(0/8)$

۲) $\binom{3}{2}(0/9)^2(0/1)$

۳) ۰/۰۷

۴) ۰/۰۶

۶۱- اگر $X_1, X_2, \ldots, X_n$ نمونه‌ای تصادفی از توزیع نرمال $N(\mu, \sigma^2)$ باشد، متغیر تصادفی z، دارای چه توزیعی است؟

$$z = \frac{1}{n\sigma^2}\left[\sum_{i=1}^{n}\left(X_i - \frac{2i}{n+1}\mu\right)\right]^2$$

۱) $t_{(n)}$

۲) $t_{(1)}$

۳) $\chi^2_{(1)}$

۴) $\chi^2_{(n)}$

۶۲- اگر $X_1, X_2, \ldots, X_n$ نمونه‌ای تصادفی از توزیع $U(0,1)$ (یکنواخت در فاصلهٔ صفر و یک) و $Y = \left(\prod_{i=1}^{n} X_i\right)^{\frac{1}{n}}$ باشد، توزیع $W = -2nLn(Y)$، کدام است؟

۱) $\chi^2_{(2n)}$

۲) $\chi^2_{(2n-2)}$

۳) $\chi^2_{(n-1)}$

۴) χ^2_{n}

www.isijournal.net

www.isijournal.net

۶۳- فرض‌کنید $X_1, \ldots, X_n$ یک نمونهٔ تصادفی از توزیع یکنواخت در فاصلهٔ صفر و θ باشد. اگر $Y_n = \text{Max } X_i$ و $Y_1 = \text{Min } X_i$ باشند، کدام برآوردکنندهٔ زیر برای θ نااریب است؟

۱) $\frac{n+1}{n} Y_n$

۲) $\frac{n+1}{n} Y_1$

۳) $\frac{n}{n+1} Y_1$

۴) $\frac{n}{n+1} Y_n$

۶۴- پنج جامعهٔ نرمال با واریانس مساوی، ازنظر میانگین، مورد مقایسه قرار می‌گیرند. در این رابطه فرض $H_0: \mu_1 = \mu_2 = \ldots = \mu_5$ در مقابل اینکه حداقل دو میانگین متفاوت است، آزمون می‌شود. برای انجام آزمون از اطلاعات جدول زیر استفاده می‌شود.

i	n_i	$\bar{X}_i$	S_i
۱	۲	۶	۰/۷
۲	۵	۸	۱
۳	۴	۴	۱/۱
۴	۳	۹	۰/۸
۵	۲	۶	۰/۶

با توجه به اطلاعات داده شده، مجموع مربعات خطا (SSE) و درجهٔ آزادی آن، به‌ترتیب کدام است؟

۱) ۳/۷ و ۴

۲) ۱۰/۲ و ۴

۳) ۹/۷۶ و ۱۱

۴) ۱۳/۴۶ و ۱۱

www.isijournal.net

www.isijournal.net

۶۵- فرض‌کنید $X_1, X_2, \ldots, X_n$ نمونه‌ای تصادفی از توزیع: $f_\alpha(x) = \frac{1}{2\alpha} e^{-\frac{|x|}{\alpha}} \; ; \; -\infty < x < +\infty \; , \; \alpha > 0$ باشد. در این‌صورت برآورد به روش گشتاوری برای α، کدام است؟

۱) $\bar{X}$

۲) $\sqrt{\frac{\sum_{i=1}^{n} X_i^2}{n}}$

۳) $\frac{\sum_{i=1}^{n} |X_i|}{n}$

۴) $\sqrt{\frac{\sum_{i=1}^{n} X_i^2}{2n}}$

۶۶- برای آزمون فرض $H_0: \mu_1 = \mu_2 = \mu_3$ در مقابل «H_0 درست نیست»: H_1 ، خلاصهٔ اطلاعات به شرح جدول زیر است:

	۱	۲	۳
n_i	۲	۳	۴
$\bar{X}_i$	۴	۲	۱
S_i^2	۲	۲	۱

برآورد نااریب واریانس کل، کدام است؟

۱) ۱/۵

۲) ۲

۳) ۳

۴) $\frac{14}{9}$

۶۷- در رابطهٔ رگرسیونی $y_i = \alpha + \beta x_i + \varepsilon$ ، $i = 1, 2, \ldots, n$ ، اگر $\sum_{i=1}^{n} x_i = 0$ ، $\sum_{i=1}^{n} x_i^2 = n$ ، $\sum_{i=1}^{n} y_i = 3n$ ، $\sum_{i=1}^{n} y_i^2 = 14n$ و $\sum_{i=1}^{n} y_i x_i = 2n$ باشد، ضریب تعیین خط رگرسیون، چقدر است؟ $(\varepsilon \sim N(0, \sigma^2))$

۱) $\frac{1}{4}$

۲) $\frac{3}{4}$

۳) $\frac{3}{5}$

۴) $\frac{4}{5}$

www.isijournal.net

www.isijournal.net

۶۸- اگر X دارای توزیع پواسون با میانگین θ باشد و برای آزمون فرض $H_0 : \theta = \theta_0$ در مقابل $H_1 : \theta < \theta_0$ ناحیهٔ بحرانی $\sum_{i=1}^{n} x_i \le 1$ درنظرگرفته شود، تابع توان آزمون، کدام است؟

۱) $(1+n\theta)e^{-n\theta}$

۲) $(1+n\theta)e^{-\theta}$

۳) $(1+\theta)e^{-n\theta}$

۴) $(1+(n-1)\theta e^{-n\theta})$

۶۹- اطلاعات زیر از برازش خط رگرسیون $y_i = \alpha + \beta x_i + \varepsilon$، $\varepsilon \sim N(0,\sigma^2)$، موجود است:

$$\sum_{i=1}^{16} x_i = 32 , \sum_{i=1}^{16} x_i^2 = 73 , \sum_{i=1}^{16} y_i = 48 , \sum_{i=1}^{16} y_i^2 = 160 , \sum_{i=1}^{16} x_i y_i = 102$$

در این‌صورت، آمارهٔ آزمون خطی‌بودن رابطهٔ X و Y، کدام است؟

۱) $\frac{14}{4}$

۲) $\frac{14}{3}$

۳) ۵

۴) ۴

۷۰- براساس داده‌های جدول زیر، قرار است این ادعا بررسی شود؛ که آیا نسبت رأی یک کاندیدای خاص در انتخابات در ۳ شهر، یکسان و برابر $\frac{1}{2}$ است، یا نه؟

	تعدادی که به کاندیدا رأی می‌دهند	تعدادی که به کاندیدا رأی نمی‌دهند	تعداد نمونهٔ گرفته شده
شهر A	۵	۵	۱۰
شهر B	۱۵	۵	۲۰
شهر C	۲۰	۳۰	۵۰

در این شرایط، آمارهٔ آزمون، برابر کدام است؟

۱) $\chi^2_{(5)} = 6$

۲) $\chi^2_{(6)} = 6$

۳) $\chi^2_{(2)} = 7$

۴) $\chi^2_{(2)} = 7$

www.isijournal.net

www.isijournal.net

دروس تخصصی (طرح‌ریزی واحدهای صنعتی، کنترل کیفیت آماری، برنامه‌ریزی و کنترل پروژه، برنامه‌ریزی و کنترل تولید و موجودی‌ها، اقتصاد مهندسی):

۷۱- برای تولید قطعه‌ای، از یک فرایند چهارمرحله‌ای ماشین‌کاری استفاده می‌شود. اگر بخواهیم از این قطعه در سال ۱۲۵۰۰۰ عدد سالم تولید کنیم، با درنظرگرفتن اطلاعات جدول زیر، میزان کسر مورد نیاز از دستگاه اول، کدام است؟ فرض کنید سال معادل ۲۰۰۰ ساعت است.

شمارهٔ دستگاه	زمان استاندارد (دقیقه)	درصد مالیات ٪	راندمان ٪
۱	۲/۲	۳	۹۳
۲	۱/۴	۵	۹۰
۳	۱	۱۰	۸۵
۴	۲/۱	۰	۹۵

۱) ۱/۳۶ ۲) ۱/۶۲ ۳) ۱/۹ ۴) ۲/۳۰

۷۲- یک جرثقیل پلی می‌تواند واحد بار را در راستای محور x یا محور y حمل نماید. جابه‌جایی در هر راستا توسط موتورهای مستقل مشابه صورت می‌پذیرد و هردوموتور هم‌زمان می‌توانند فعالیت‌داشته‌باشند. برای سنجش فاصله، کدام روش مناسب‌تر است؟

۱) طولانی‌ترین بعد (چبی‌شف) ۲) پله‌ای (پلکانی)

۳) خط مستقیم (اقلیدسی) ۴) مجذور فاصلهٔ مستقیم

۷۳-

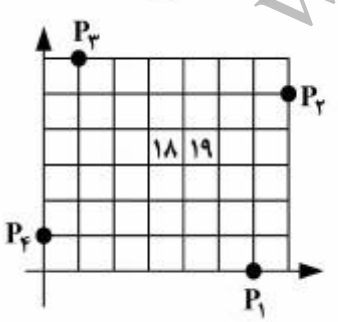

سطح انباری به صورت زیر بلوک‌بندی‌شده است. این انبار چهار درب دارد (P_1، P_2، P_3، P_4) که از همهٔ آن‌ها برای ورود و خروج کالا استفاده می‌شود. اگر قرار باشد در این انبار چهار نوع کالای A، B، C و D نگهداری شود و هر کدام از کالاها فضایی برابر $A = 10$، $B = 12$، $C = 14$ و $D = 4$ بلوک نیاز داشته باشد و موقعیت درب‌ها $P_1 = (6,0)$، $P_2 = (7,5)$، $P_3 = (1,6)$ و $P_4 = (0,1)$ باشد، بلوک ۱۸ و ۱۹ به ترتیب متعلق به کدام کالاها می‌باشد؟

۱) خالی و کالای C ۲) خالی و کالای D

۳) کالای B و کالای C ۴) کالای D و کالای A

www.isijournal.net

۷۴- در صورتی‌که شدت جریان مواد بین دوبخش کم و ضمناً فاصلهٔ بین دوبخش هم کم باشد، از کدام وسیلهٔ حمل و نقل برای انتقال کالا استفاده می‌شود؟

۱) تجهیزات Handling پیچیده
۲) تجهیزات Handling ساده
۳) تجهیزات Transporting ساده
۴) تجهیزات Transporting پیچیده

۷۵- قرار است در طی مدت ۱۰ روز تعداد ۲۷۰۰ کارتن با لیفت‌تراک از انبار حمل گردد. اگر در هر بار حمل لیفت‌تراک ۴ کارتن را حمل نماید و مدت زمان رفت‌وبرگشت به‌ترتیب برابر ۱۰ و ۷ دقیقه و زمان‌بارگیری و تخلیه هرکدام برابر ۳ دقیقه باشد، کسر لیفت‌تراک لازم چقدر است؟

فرض کنید کارایی لیفت‌تراک ۰/۹ و قابلیت اطمینان آن ۸۵٪ می‌باشد و ضمناً مدت زمان فعالیت در هر روز برابر ۸ ساعت است.

۱) ۳
۲) ۳/۲۱
۳) ۳/۹۱
۴) ۴/۰۸

۷۶- در سطح یک کارخانه و در طی تولید محصولات مختلف مشخص‌شده که در پنج مسیر حمل‌ونقل با لیفت‌تراک انجام می‌شود. اگر تعداد دفعات حمل مربوط به ۵ مسیر در طی روز به‌ترتیب ۲۰، ۱۸، ۲۲، ۱۶ و ۲۵ مرتبه باشد، و به‌طور متوسط هرحمل ۵ دقیقه طول بکشد، هزینهٔ حمل با لیفت‌تراک در هر روز چند سکّه است؟ فرض کنید که هر روز ۸ ساعت و هزینهٔ هر لیف‌تراک موردنیاز شامل دو هزینهٔ ثابت و متغیر عملیاتی است؛ که هزینهٔ ثابت روزانه ۲۰۰ سکه و هزینهٔ متغیر عملیاتی هر ساعت ۱۰ سکه است.

۱) ۴۸۰
۲) ۴۸۵
۳) ۵۱۵
۴) ۵۶۰

۷۷- کدام‌یک از الگوریتم‌های کامپیوتری طرح استقرار زیر بر مبنای منحنی پرکنندهٔ فضا (SFC) عمل می‌کند؟

۱) CRAFT
۲) CORELAP
۳) PLANET
۴) ALDEP

۷۸- به‌منظور تعیین تجهیزات موردنیاز برای تولید قطعات تولیدی، از کدام ابزار می‌توان استفاده نمود؟

۱) جدول ارتباط فعالیت‌ها
۲) دیاگرام جریان
۳) برگهٔ مسیر
۴) نمودار مونتاژ

۷۹- اگر نقاط تقاضای زیر موجود باشد و فاصله به‌صورت مجذور فاصلهٔ مستقیم درنظرگرفته شود:

$$P_1=(4,2)\ ،\ P_2=(6,8)\ ،\ P_3=(3,0)\ ،\ P_4(5,7)\ ،\ P_5=(1,6)$$

کدام‌یک از نقاط نامزد زیر برای استقرار، هزینهٔ کم‌تری دربردارد؟

$$M_1=(5,3)\ ،\ M_2=(4,6)\ ،\ M_3=(3,3)\ ،\ M_4(4,4)$$

فرض‌کنید وزن هر یک از نقاط تقاضا به ترتیب برابر $W_1=1$ ، $W_2=2$, $W_3=2$, $W_4=1$, $W_5=4$ باشد.

۱) $M_2=(4,6)$
۲) $M_3=(3,3)$
۳) $M_1=(5,3)$
۴) $M_4=(4,4)$

www.isijournal.net

۸۰- چهارنقطهٔ جمعیتی در نقاط $P_1 = (7,4)$، $P_2 = (10,8)$، $P_3 = (2,1)$، $P_4 = (1,7)$ وجود دارد. قرار است یک واحد خدماتی به این چهارنقطه، خدمات پشتیبانی مستمر ارائه نماید. درصورتی‌که فاصله به‌صورت مجذور فاصلهٔ مستقیم درنظرگرفته شود و مکان بهینه قابل‌اجرا نباشد، کدام‌یک از مکان‌های نامزد شدهٔ زیر، مناسب‌تر است؟ فرض کنید واحد خدماتی با چهارنقطهٔ جمعیتی ارتباط یکسانی دارد.

$A_1 = (7,4)$

$A_2 = (2,5)$

$A_3 = (3,4)$

$A_4 = (5,7)$

۱) $(3,4)$

۲) $(2,5)$

۳) $(7,6)$

۴) $(5,7)$

۸۱- درصد اقلام نامنطبق تقریبی در یک فرایند تحت کنترل، ۵ درصد گزارش‌شده است. در این‌صورت، با فرض برقراری مفروضات موردنیاز، مقدار شاخص قابلیت فرایند C_p، کدام است؟

۱) ۰/۶۷

۲) ۰/۷۹

۳) ۰/۸۳

۴) ۱/۳

۸۲- از یک نمودار کنترل تعداد نقص با حدود سه انحراف معیار و خط مرکز $C = 4$، برای کنترل فرایندی استفاده می‌شود. متوسط طول دنباله برای حالت تحت کنترل، کدام است؟

۱) $1/\left[1-\sum_{j=2}^{10}(e^{-4}\,4^j/j!)\right]$

۲) $1/\left[\sum_{j=2}^{10}(e^{-4}\,4^j/j!)\right]$

۳) $1/\left[\sum_{j=0}^{10}(e^{-4}\,4^j/j!)\right]$

۴) $1/\left[1-\sum_{j=0}^{10}(e^{-4}\,4^j/j!)\right]$

www.isijournal.net

www.isijournal.net

۸۳- از یک نمودار کنترل $\bar{X}$، با حدود دو انحراف معیار، برای کنترل یک فرایند استفاده می‌شود. اگر هر دو ساعت یک نمونهٔ تصادفی n تایی از فرایند انتخاب شود، به‌طور متوسط چند ساعت طول‌خواهد کشید، تا یک هشدار نادرست مشاهده شود؟

۱) ۲۵

۲) ۴۰

۳) ۶n

۴) ۳n+۵

۸۴- به‌منظور کنترل عیب‌های یک محصول، از نمودار کنترل C با خط مرکز CL = ۲ و حد کنترل پایین LCL = ۰ استفاده می‌شود. اگر احتمال هشدار نادرست در این نمودار کنترل، برابر ۰/۰۵ باشد، حد کنترل بالای این نمودار با استفاده از تقریب نرمال، کدام است؟

۱) ۲/۴۱

۲) ۳/۸۲

۳) ۴/۳۳

۴) ۵/۳۲

۸۵- میانگین فرایندی ۴۹ و انحراف‌معیار آن ۲ است. حدود مشخصات برای مشخصهٔ موردنظر ۴۹±۳σ، درنظر گرفته‌شده است. فرض‌کنید میانگین فرایند به ۴۷ تغییر می‌کند. اگر بخواهیم با احتمال ۵۰ درصد این تغییر را با استفاده از یک نمودار کنترل P، با حدود سه انحراف معیار شناسایی کنیم، تقریباً چه اندازه نمونه‌ای، موردنیاز خواهد بود؟

۱) ۱۹

۲) ۳۵

۳) ۴۲

۴) ۶۱

۸۶- از یک نمودار کنترل $\bar{X}$ با حدود ۲/۶ انحراف‌معیار، برای کنترل فرایندی استفاده می‌شود. اگر بخواهیم افزایش میانگین به ۰/۶σ را به‌طور متوسط در نمونهٔ دهم شناسایی کنیم، چه اندازه نمونه‌ای باید انتخاب شود؟

$z_{0/99} = 2/35$ ، $z_{0/95} = 1/68$ ، $z_{0/90} = 1/28$

۱) ۴

۲) ۵

۳) ۱۰

۴) ۱۱

۸۷- از یک طرح یک‌بار نمونه‌گیری، به روش بازرسی اصلاحی با c = ۱ و n = ۵۰، برای بازرسی انباشته‌های ورودی با N = ۲۰۰۰ و P = ٪۱، استفاده می‌شود. متوسط تعداد بازرسی تقریبی برای این طرح، کدام است؟

$(0/99)^{50} = 0/605$

۱) ۲۲۳/۶

۲) ۲۵۹/۲

۳) ۲۷۳/۴

۴) ۲۸۹/۳

www.isijournal.net

www.isijournal.net

۸۸- در یک نمودار کنترل $\bar{X}$ با حدود سه انحراف‌معیار، از مقادیر $UCL = ۸۱۵$ ، $CL = ۸۰۰$ و $LCL = ۷۸۵$، استفاده و هر دو ساعت یک نمونهٔ چهارتایی از فرایند انتخاب می‌شود. اگر میانگین فرایند به ۷۹۰ تغییر یابد، متوسط زمان تقریبی تا شناسایی این تغییر، چند ساعت خواهد بود؟

۱) ۲۴/۱

۲) ۱۶/۸

۳) ۱۲/۶

۴) ۸/۴

۸۹- میانگین‌کیفیت محصولی با حدود مشخصات ۳۶۰ ± ۶ به وسیلهٔ نمودارهای کنترل R و $\bar{X}$، با حدود کنترل زیر، کنترل می‌شود:

نمودار $\bar{X}$: $UCL = ۳۶۱/۹۶$ ، $CL = ۳۶۰$ ، $LCL = ۳۵۸/۰۴$

نمودار R : $UCL = ۱۶/۱۸$ ، $CL = ۸/۹۱$ ، $LCL = ۱/۶۴$

اگر فرایند با $n = ۹$ تحت کنترل باشد، کدام گزینه درست است؟

$(z_{۰/۹} = ۱/۲۸ \ ، \ z_{۰/۹۵} = ۱/۶۵ \ ، \ z_{۰/۹۷۵} = ۱/۹۶ \ ، \ d_۲ = ۲/۹۷)$

۱) $ARL_۰ = ۱۰ \ , \ C_p = ۱/۳۳$

۲) $ARL_۰ = ۳۷۰ \ , \ C_p = ۰/۶۷$

۳) $ARL_۰ = ۲۰ \ , \ C_p = ۰/۶۷$

۴) $ARL_۰ = ۲۰۰ \ , \ C_p = ۱/۱$

۹۰- کیفیت محصولی با توزیع نرمال، تحت کنترل آماری است. اگر انحراف‌معیار کیفیت ده درصد کمتر از مقدار واقعی آن برآورد شود، آنگاه متوسط طول دنباله در حالت تحت کنترل برای نمودار $\bar{X}$، با حدود سه انحراف‌معیار، برابر کدام است؟

$z_{۰/۹} = ۱/۲۸ \ , \ z_{۰/۹۹} = ۲/۳۵ \ , \ z_{۰/۹۹۷} = ۲/۷۳$

۱) ۱۵۶

۲) ۲۶۸

۳) ۳۵۰

۴) ۳۷۰

۹۱-

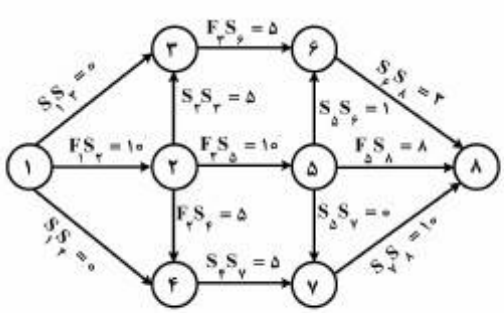

شکل زیر یک شبکهٔ گرهی با روابط پیش‌نیازی از نوع حداقل فاصله‌زمانی (Minimum Time Lag) را نشان می‌دهد؛ که اطلاعات مربوط به طول مدت اجرای هر فعالیت نیز در جدول زیر ارائه‌شده است. بر اساس این اطلاعات، طول مسیر بحرانی این پروژه، چقدر است؟

فعالیت	۱	۲	۳	۴	۵	۶	۷	۸
مدت زمان فعالیت	۰	۲	۴	۷	۳	۳	۸	۰

۱) ۳۲ ۲) ۳۳ ۳) ۳۵ ۴) ۳۶

www.isijournal.net

۹۲- درصورتی‌که خطای محاسباتی در شبکه‌های«PERT» قابل صرف‌نظر کردن نباشد، چه باید کرد؟

۱) از روش‌های شبیه‌سازی برای حل و تجزیه‌وتحلیل شبکه استفاده می‌کنیم.

۲) شبکه را به یک شبکهٔ CPM معمولی تبدیل و آن را حل می‌کنیم.

۳) تخمین‌های زمانی فعالیت‌ها را مجدداً انجام می‌دهیم.

۴) پروژه را با درنظرگرفتن تخمین‌های بدبینانه، حل می‌کنیم.

۹۳-

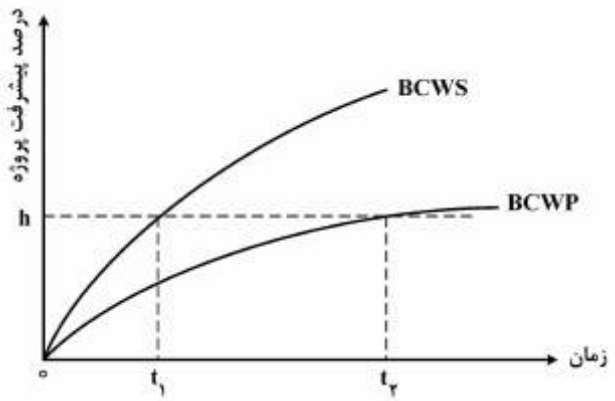

با توجه به نمودار زیر، کدام گزینه صحیح است؟

۱) پیشرفت برنامه‌ریزی‌شدهٔ پروژه در لحظهٔ t_2، کم‌تر از h٪ است.

۲) پروژه در لحظهٔ t_2، به‌اندازهٔ $t_2 - t_1$ واحد زمانی، عقب است.

۳) پیشرفت واقعی پروژه در لحظهٔ t_1، به‌اندازهٔ h٪ است.

۴) پروژه در لحظهٔ t_1، به‌اندازهٔ $t_2 - t_1$ واحد زمانی عقب است.

۹۴-

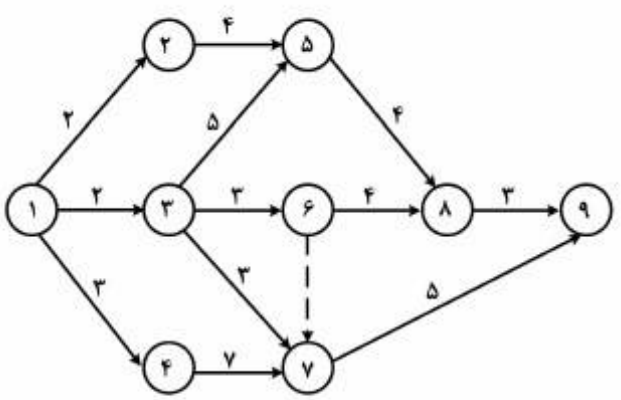

شبکهٔ برداری پروژهٔ زیر را درنظربگیرید؛ که زمان فعالیت‌ها بر روی هر بردار نمایش داده‌شده است. زمان فعالیت‌های ۹−۸ و ۹−۷ به دلایل فنی به یکدیگر وابسته‌اند؛ یعنی در اثر افزایش یک واحدی زمان فعالیت ۹−۸، لازم است به زمان فعالیت ۹−۷ ، ۰/۵ واحد اضافه شود. حداکثر میزانی که می‌توان زمان فعالیت ۹−۸ را افزایش داد به‌طوری‌که مسیر بحرانی شبکه تغییر نکند و حداقل مدت زمان تکمیل پروژه در این حالت، به‌ترتیب کدام است؟

۱) ۱ و ۱۵

۲) ۱ و ۱۵/۵

۳) ۲ و ۱۶

۴) ۱/۵ و ۱۵/۷۵

www.isijournal.net

۹۵-

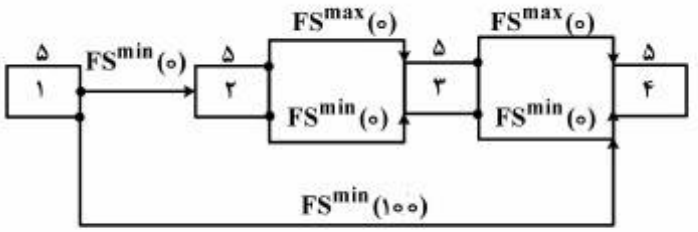

شکل زیر شبکهٔ گرهی مربوط به یک پروژه است؛ که در آن عدد بالای هر گره، طول فعالیت را نشان می‌دهد. اگر $FS^{min}(L)$ به‌معنای وجود حداقل L واحد زمانی فاصله بین شروع فعالیت مؤخر و اتمام فعالیت مقدم و رابطهٔ $FS^{max}(L)$ به‌معنای وجود حداکثر L واحد زمانی فاصله بین شروع فعالیت مؤخر و اتمام فعالیت مقدم باشد، زودترین زمان شروع فعالیت ۲ کدام است؟

۱) ۵
۲) ۱۰
۳) ۹۰
۴) ۹۵

۹۶- هنگام تخصیص منبع قابل تجدید به فعالیت‌های پروژه با هدف کمینه‌کردن زمان اتمام پروژه، کدام‌یک از موارد زیر، برای اولویت‌دهی انتخاب فعالیت برای برنامه‌ریزی، جواب بهتری تولید می‌کند؟

۱) انتخاب فعالیت با طول کم‌تر
۲) انتخاب فعالیت با شناوری آزاد کم‌تر
۳) انتخاب فعالیت با شناوری کل کم‌تر
۴) هیچ‌کدام

۹۷- در یک شبکهٔ PERT ، میانگین و محتمل‌ترین زمان انجام فعالیتی در سیستم ۵ تا ۹۵ درصد برابر با ۸/۵ روز می‌باشد. اگر واریانس مدت‌زمان اجرای این فعالیت ۰/۲۵ باشد، در آن‌صورت زمان‌های خوش‌بینانهٔ (a) و بدبینانهٔ (b) برای انجام این فعالیت، کدام است؟

۱) $a = ۷ , b = ۹$
۲) $a = ۱۰ , b = ۷$
۳) $a = ۷/۷ , b = ۹/۳$
۴) $a = ۷/۵ , b = ۹/۵$

www.isijournal.net

www.isijournal.net

۹۸-

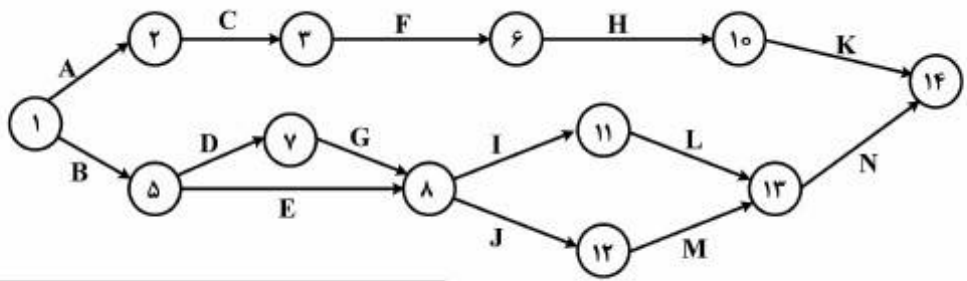

شبکهٔ یک پروژه به صورت زیر در اختیار است. اطلاعات مربوط به زمان‌های معمولی و فشرده و ضریب هزینه در جدول زیر داده‌شده است. لازم است زمان پروژه به ۴۰ واحد برسد. درصورتی‌که بخواهیم از الگوریتم زیمنس برای کاهش زمان فعالیت‌ها استفاده کنیم، اولین فعالیتی که طبق این الگوریتم انتخاب می‌شود و زمان کاهش آن، کدام است؟

فعالیت	زمان معمولی	زمان فشرده	ضریب هزینه
A	۶	۶	—
B	۹	۶	۱۰۰
C	۳	۳	—
D	۸	۸	—
E	۱۱	۷	۱۰۰
F	۱۰	۷	۸۰
G	۳	۳	—
H	۱۳	۱۰	۱۰۰
I	۶	۶	—
J	۷	۵	۸۰
K	۹	۹	—
L	۶	۳	۸۰
M	۱۰	۷	۸۰
N	۱۰	۷	۱۲۰

۱) فعالیت B ـ سه واحد کاهش زمان
۲) فعالیت M ـ دو واحد کاهش زمان
۳) فعالیت M ـ سه واحد کاهش زمان
۴) فعالیت J ـ دو واحد کاهش زمان

۹۹-

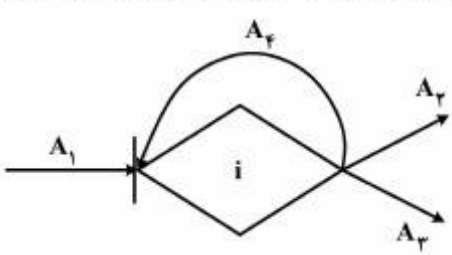

شکل زیر گره i از یک شبکهٔ گرت را نشان می‌دهد. اگر گره i به دفعات نامحدود محقق شود، احتمال اجرای فعالیت A_3، ۰/۳ خواهد بود. همچنین اگر فرض‌شود احتمال اجرای فعالیت A_4 برابر ۰/۱ باشد، در این‌صورت در هربار، احتمال اجرای فعالیت A_3، کدام است؟

۱) ۰/۲۵
۲) ۰/۲۷
۳) ۰/۳
۴) ۰/۳۵

www.isijournal.net

www.isijournal.net

۱۰۰- گزینهٔ صحیح، کدام است؟

۱) تقعر منحنی هزینهٔ کل پروژه، در نزدیکی نقطهٔ بهینه بسیارکم و نزدیک به خط مستقیم می‌باشد.

۲) شناوری آزاد یک فعالیت، همواره از شناوری مستقل کوچک‌تر یا با آن مساوی است.

۳) چنانچه شناوری آزاد فعالیتی صفر شود، شناوری کل آن نیز صفر خواهد شد.

۴) روابط تقدم و تأخر، فقط برای آخرین لایهٔ WBS پروژه تعریف می‌شود.

۱۰۱- شرکتی با داشتن ۲۵ فروشگاه خرده‌فروشی در سطح شهر، دو نوع محصول را توزیع می‌کند. تقاضای هفتگی در هر فروشگاه دارای توزیع نرمال و مستقل از سایر فروشگاه‌ها و به‌صورت زیر است:

کالا	میانگین	انحراف‌استاندارد	مدت تحویل از انبار مرکزی تا فروشگاه
A	۸۰۰	۱۰۰	۴ هفته
B	۵۰	۵۰	۴ هفته
سطح خدمت مورد قبول ۹۵ درصد است.			

در صورت تبدیل ۲۵ فروشگاه به یک مرکز توزیع مرکزی، برای کدام یک از محصولات فوق، درصد تغییر در هزینهٔ نگهداری موجودی اطمینان، نسبت به هزینهٔ کل خرید آن محصول، بیش‌تر خواهد بود و چند برابر؟

(راهنمایی: در صورت اتخاذ سیاست تمرکز، کل ذخیرهٔ اطمینان مورد نیاز $\frac{۱}{\sqrt{۲۵}}$ برابر خواهد شد).

$$SS_{\text{کل متمرکز}} = \frac{۱}{\sqrt{۲۵}} \times SS_{\text{کل غیر متمرکز}}$$

۱) A و ۲ برابر

۲) A و ۸ برابر

۳) B و ۲ برابر

۴) B و ۸ برابر

۱۰۲- در یک مدل سادهٔ قطعی، کالای موردنظر فاسدشدنی است؛ به‌طوری‌که در هرواحد زمان θ درصد موجودی دردست، فاسدشده و از سطح موجودی دردست کاسته‌می‌شود. اگر D معرف نرخ تقاضا و $I(t)$ معرف سطح موجودی دردست، در لحظهٔ t باشد، کدام رابطه، صحیح است؟

۱) $\frac{dI(t)}{dt} - \%\theta I(t) = -D$

۲) $\frac{dI(t)}{dt} + \%\theta I(t) = -D$

۳) $\frac{dI(t)}{dt} + \%\theta I(t) = D$

۴) $\frac{dI(t)}{dt} - \%\theta I(t) = D$

www.isijournal.net

www.isijournal.net

۱۰۳- D میزان تقاضای سالیانهٔ کالا، P هزینهٔ خرید هر واحد کالا و H هزینهٔ نگهداری هر واحد کالا در سال می‌باشد. اگر هزینهٔ هر بار سفارش‌دهی شامل دو هزینهٔ ثابت A (هزینهٔ هربار سفارش) و هزینهٔ متغیر A' (هزینهٔ هر واحد کالای سفارش‌داده‌شده) باشد، مقدار سفارش اقتصادی کالا، کدام است؟

۱) $Q=\sqrt{\frac{2DA}{H}+A'}$

۲) $Q=\sqrt{\frac{2DA+A'}{H}}$

۳) $Q=\sqrt{\frac{2D(A+A')}{H}}$

۴) $Q=\sqrt{\frac{2DA}{H}}$

۱۰۴- نیاز سالیانهٔ یک تعمیرگاه به یک قطعه کم و برابر ۸ عدد می‌باشد. اگر هزینهٔ هربار سفارش‌دهی ۱۰ سکه و قیمت خرید هر قطعه ۳۰۰ سکه و نرخ سالیانهٔ نگهداری ۰/۲ هزینهٔ خرید هر قطعه باشد، برای حالتی که قطعه تک‌تک مورد استفاده قرار گیرد، هزینهٔ موجودی شامل هزینهٔ سفارش‌دهی و هزینهٔ نگهداری سالیانه، چند سکه است؟

۱) ۷۰

۲) ۱۰۰

۳) ۱۱۷

۴) ۱۴۰

۱۰۵- هزینهٔ حمل مشترک دو محصول از محل خرید تا محل انبار برابر ۵۰۰۰ واحد پولی است. مقدار نیاز و هزینهٔ نگهداری سالیانهٔ هر یک از محصولات نیز در جدول زیر داده‌شده است. در صورت اتخاذ سیاست مرور دوره‌ای انبار، دورهٔ ثابت بازنگری انبار برای این دو محصول، چند ماه است؟

محصول	نیاز سالیانه	هزینهٔ نگهداری سالیانهٔ هر محصول (واحد پولی)
الف	۶۰۰	۱۰۰
ب	۵۰۰	۲۰۰

۱) ۲

۲) ۳

۳) ۴

۴) ۶

www.isijournal.net

www.isijournal.net

۱۰۶- یک واحد صنعتی جهت سفارش‌های خود، از سیستم مقدار سفارش اقتصادی استفاده می‌کند. Q مقدار سفارش اقتصادی و H هزینهٔ نگهداری یک واحد کالا در سال است. اگر به‌جای Q، مقدار $\frac{Q}{۲}$ سفارش‌داده شود، تفاوت هزینهٔ کل موجودی چقدر خواهد شد؟

۱) $\frac{HQ}{۴}$

۲) $\frac{HQ}{۳}$

۳) $\frac{HQ}{۲}$

۴) HQ

۱۰۷- مصرف سالیانهٔ دو کالا به ترتیب ۱۰۰۰۰ و ۱۲۰۰۰ واحد و هزینهٔ نگهداری هرواحد هریک از دوکالا ۲ تومان در سال می‌باشد. این دوکالا الزاماً باید با همدیگر سفارش‌داده شود. هزینهٔ سفارش‌دهی این دوکالا مجموعاً ۱۰۰۰ تومان و بیش از ۵ بار سفارش‌دهی در سال مجاز نیست. مقدار سفارش اقتصادی هریک از این دوکالا، برابر کدام است؟

۱) ۲۲۳۶ و ۲۴۴۹

۲) ۲۱۳۲ و ۲۵۵۹

۳) ۲۰۰۰ و ۲۴۰۰

۴) ۳۱۶۲ و ۳۴۶۴

۱۰۸- تقاضا برای محصولی نرمال با میانگین ۱۰t و انحراف‌معیار $۴\sqrt{t}$ (واحد t روز است) می‌باشد. برای این محصول از سیستم سفارش دورهٔ ثابت (FOI) استفاده‌می‌شود. مدت تحویل برای این محصول ۱۹ روز و فاصلهٔ زمانی بین دو سفارش متوالی ۳۰ روز می‌باشد. اگر مدیریت ضریب‌اطمینان را برای این محصول ۱/۵ درنظرگرفته باشد، آنگاه حداکثر تعداد موجودی برای محصول چقدر است؟

۱) ۳۰۰

۲) ۳۴۲

۳) ۵۳۲

۴) ۴۹۰

۱۰۹- مصرف کالایی ۲۰۰۰ واحد در سال و نرخ تولید آن ۶۰۰۰ واحد در سال می‌باشد. مقدار سفارش اقتصادی این کالا ۱۲۰۰ واحد و پیش‌زمان (LT) آن ۱/۱ سال برآورد شده است. نقطهٔ سفارش مجدد (ROP) این‌کالا، چند واحد است؟

۱) ۴۰۰

۲) ۶۰۰

۳) ۸۰۰

۴) ۲۲۰۰

www.isijournal.net

www.isijournal.net

۱۱۰- در یک سیستم نقطه سفارش (کنترل موجودی نقطه‌ای)، اگر هزینه‌های سفارش‌دهی افزایش یابد، درصورت ثابت باقی‌ماندن سایر پارامترها، متوسط میزان کمبود در طول LT (پیش‌زمان)، نسبت به حالت قبل:

۱) افزایش می‌یابد.

۲) ثابت باقی‌می‌ماند.

۳) قابل پیش‌بینی نیست.

۴) کاهش می‌یابد.

۱۱۱-

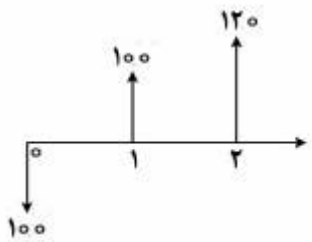

فرایند مالی زیر را درنظربگیرید.

نرخ تورم در سال اول ۱۰٪ و در سال دوم ۱۱٪ است. نرخ بهرهٔ سالیانه ۱۰٪ و مبالغ داده‌شده در فرایند مالی مقادیر واقعی پرداخت‌شده هستند. ارزش فعلی این فرایند، حدود چند واحد پولی است؟

۱) ۶۴

۲) ۹۸

۳) ۱۲۸

۴) ۱۵۶

۱۱۲- یک تجهیزات حفاری با هزینهٔ اولیهٔ P و عمر مفید n سال مفروض است. ارزش اسقاطی این تجهیزات چه درصدی از هزینهٔ اولیهٔ P باشد تا استهلاک سال دوم آن از دو روش جمع ارقام سنوات (Soyd) و موجودی نزولی دوبل (DDB) باهم برابر باشد.

۱) $\frac{۱}{n-۱}$

۲) $\frac{۱}{n(n-۱)}$

۳) $\frac{۲}{n-۱}$

۴) $\frac{۲}{n(n-۱)}$

۱۱۳- درآمد حاصل از فروش یک کارخانه سالیانه ۸۰۰ میلیون تومان برآوردشده‌است. نرخ تورم ۲۰ درصد است. اگر نرخ بهره در ۱۰ سال اول ۱۲ درصد و در ۱۰ سال دوم ۱۵ درصد و نرخ تورم در ۱۰سال دوم ۱/۵برابر گردد، ارزش فعلی درآمد این کارخانه چند میلیون تومان است؟

۱) $۸۰۰\times\left[(P/A,٪۳۴/۴,۱۰)+(P/A,٪۳۴/۴,۱۰)(P/F,٪۴۹/۵,۱۰)\right]$

۲) $۸۰۰\times\left[(P/A,٪۴۹/۵,۱۰)+(P/A,٪۳۴/۴,۱۰)(P/F,٪۴۹/۵,۱۰)\right]$

۳) $۸۰۰\times\left[(P/A,٪۴۹/۵,۱۰)+(P/A,٪۴۹/۵,۱۰)(P/F,٪۳۴/۴,۱۰)\right]$

۴) $۸۰۰\times\left[(P/A,٪۳۴/۴,۱۰)+(P/A,٪۴۹/۵,۱۰)(P/F,٪۳۴/۴,۱۰)\right]$

www.isijournal.net

www.isijournal.net

۱۱۴- فرض‌کنید هزینهٔ اولیهٔ طرحی **P** ، پس از عمر مفید **(n)** سال دارای ارزش اسقاطی **SV** باشد، دراین‌صورت کدام گزینه بیانگر **EUAC** نمی‌باشد؟ فرض‌کنید نرخ بهره برابر **i** است.

۱) $EUAC = P(A/P,\%i,n) - SV(A/F,\%i,n)$

۲) $EUAC = (P-SV)(A/P,\%i,n) + SV(i)$

۳) $EUAC = [P-SV(P/F,\%i,n)](A/P,\%i,n)$

۴) $EUAC = (P-SV)(A/F,\%i,n)] + Pi$

۱۱۵- قیمت خرید یک‌دستگاه جک هیدرولیک ۳۰ میلیون تومان با عمر مفید ۲ سال و ارزش اسقاطی آن ۱۲/۱ میلیون تومان مفروض است. مدیر یک کارگاه با به‌کارگیری این جک روزانه ۱۱۰ هزار تومان نسبت به جک معمولی درحال-کار، صرفه‌جویی ایجاد می‌کند. از این جک هیدرولیک جدید حداقل چند روز در سال استفاده شود؛ تا قیمت خرید آن اقتصادی باشد؟ **MARR = ٪۱۰**

۱) ۹۵

۲) ۱۰۰

۳) ۱۰۵

۴) ۱۱۰

۱۱۶- شخصی اوراق مشارکت با سه سال زمان تا سررسید، با کوپن ٪۲۵ را به مبلغ ۱۰۰ واحد پولی خریداری‌کرده است، یعنی از خرید این اوراق سالیانه ٪۲۵ اصل پول (۱۰۰ واحد پولی) را به‌عنوان سود و در زمان سررسید نیز اصل پول را دریافت می‌کند. پس از گذشت یک سال، این فرد می‌خواهد اوراق را بفروشد. اگر نرخ بهره در زمان فروش ٪۱۰ سالیانه باشد، قیمت منصفانه برای فروش این اوراق حدود چند واحد پولی است؟

۱) ۹۶

۲) ۱۲۶

۳) ۱۵۶

۴) ۱۸۶

۱۱۷-

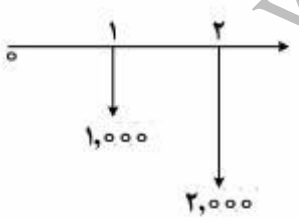

در نمودار جریان نقدی زیر چنانچه نرخ بهره در سال اول ٪۲۵ و در سال دوم ٪۵۰ فرض شود؛ و بخواهیم این نمودار را به‌صورت یک سری معادل سالیانهٔ یکنواخت درآوریم، مقدار ارزش یکنواخت سالیانه، کدام است؟

۱) ۱۴۰۰

۲) ۱۴۶۵

۳) ۱۵۰۰

۴) ۱۶۱۰

www.isijournal.net

www.isijournal.net

۱۱۸- یک دستگاه جوش‌کاری در حال کار با عمر باقیماندهٔ ۳ سال مفروض است. یک دستگاه جدید جوش‌کاری با عمر مفید ۷ سال اخیراً به بازار آمده است. با توجه به اطلاعات زیر، استفاده از کدام دستگاه اقتصادی‌تر است؟

	دستگاه جوش‌کاری در حال کار	دستگاه جوش‌کاری جدید
هزینهٔ اولیه	x	۱/۵x
هزینهٔ عملیاتی سالیانه	۲y	۳y
قیمت بازاری	۰/۵x	۱/۵x
ارزش اسقاطی	۰	۰

x و y مقادیر ثابت و مثبت هستند.

$(A/P,\%10,3) = 2(A/P,\%10,7) \quad MARR = \%10$

۱) دستگاه جدید

۲) دستگاه درحال کار

۳) با اطلاعات موجود نمی‌توان اظهارنظر نمود

۴) هر دو دستگاه یکسان هستند

۱۱۹- نرخ بهرهٔ‌شش‌ماههٔ درآمدهای یک فرایند سرمایه‌گذاری ۱۰٪ است، که هر شش ماه یک‌بار پرداخت می‌شود. میزان اولین درآمد در انتهای سال اول برابر با ۱۰۰ واحد پولی است که هر سال ۲۱٪ افزایش پیدا می‌کند. این درآمدها در انتهای سال ۲۰ به‌پایان می‌رسد. ارزش فعلی درآمدهای این سرمایه‌گذاری، حدود چند واحد پولی است؟

۱) ۱۵۵۰

۲) ۱۶۵۰

۳) ۱۸۵۰

۴) ۱۷۵۰

۱۲۰-

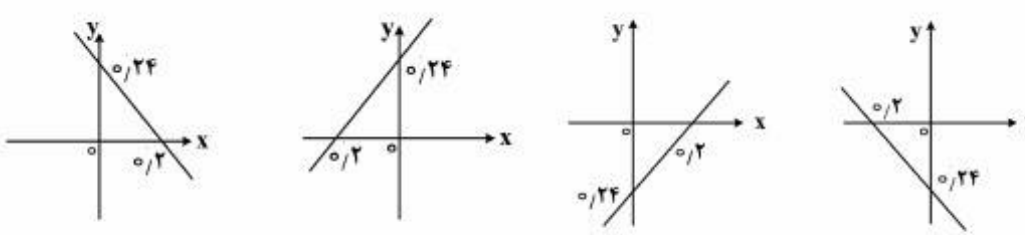

هزینهٔ اولیهٔ پروژه‌ای ۱۰۰ واحد پولی و ارزش اسقاطی آن پس از ۱۰ سال ۱۰ واحد پولی؛ و درآمد سالیانهٔ آن به‌طور یکنواخت ۲۰ واحد پولی می‌باشد. چنانچه $MARR = \%10$ باشد، کدام یک از گزینه‌های زیر منحنی بی‌تفاوتی درصد تغییرات درآمد سالیانه و هزینهٔ اولیه را نشان می‌دهد؟

$(P/F,\%10,10) = 0/4) \quad , \quad (P/A,\%10,10) = 6)$

x : درصد تغییرات درآمد سالیانه ، y : درصد تغییرات هزینهٔ اولیه

(۱ (۲ (۳ (۴

www.isijournal.net

ریاضی عمومی(۱ و ۲):

۱۲۱- فرض‌کنید z_1، z_2، z_3 و z_4 ریشه‌های چهارم $4e^{\frac{4\pi i}{3}}$ باشند، که هر z_i در ربع i ام صفحهٔ مختلط قرار دارد. در این صورت مقدار $\frac{z_3+z_4}{z_1+z_2}$، کدام است؟

۱) -1

۲) 1

۳) $-1+i\sqrt{3}$

۴) $i+\sqrt{3}$

۱۲۲- اگر $A_n=\frac{1}{n^2}\tan^{-1}(\frac{1}{n})+\frac{2}{n^2}\tan^{-1}(\frac{2}{n})+...+\frac{n}{n^2}\tan^{-1}(\frac{n}{n})$، مقدار $\lim_{n\to\infty} A_n$ ، کدام است؟

۱) $\frac{\pi}{4}-\frac{1}{2}$

۲) $\frac{\pi}{4}+\frac{1}{2}$

۳) $\frac{\pi}{4}-\frac{1}{3}$

۴) $\frac{\pi}{4}+\frac{1}{3}$

۱۲۳- مقدار حد روبه‌رو، کدام است؟

$$\lim_{h\to 0^+}\left(\frac{\cosh(1394+h)}{\cosh(1394)}\right)^{\frac{1}{h}}$$

۱) $e^{\cosh(1394)}$

۲) $e^{\tanh(1394)}$

۳) $e^{\sinh(1394)}$

۴) $e^{\coth(1394)}$

۱۲۴- اگر $A=\sum_{n=1}^{+\infty}\frac{\sin(n)}{n^2}$ و $B=\sum_{n=1}^{+\infty}\frac{(-1)^n}{n+\sqrt{n}}$، در این صورت:

۱) A و B هر دو واگرا

۲) A و B هر دو همگرا

۳) A همگرا، B واگرا

۴) A واگرا، B همگرا

۱۲۵- در مورد همگرایی و واگرایی انتگرال‌های $A=\int_0^1\frac{1-\cos x}{x^2\sqrt{x}+x^3\sqrt{x}}$ و $B=\int_1^{+\infty}\frac{2+\sin x}{e^x+x+1}$، گزینهٔ صحیح کدام است؟

۱) A و B هر دو واگرا

۲) A و B هر دو همگرا

۳) A همگرا و B واگرا

۴) A واگرا و B همگرا

www.isijournal.net

www.isijournal.net

۱۲۶- مقدار $I = \int_0^1 Ln(1+x^2)dx$، کدام است؟

۱) $\frac{\pi}{4}+2+\ln 2$

۲) $\frac{\pi}{2}+2+\ln 2$

۳) $\frac{\pi}{2}-2+\ln 2$

۴) $\frac{\pi}{4}+2-\ln 2$

۱۲۷- شعاع همگرایی $\sum_{n=2}^{+\infty}\frac{n^{n-1}}{(n-1)!}(2x-1)^n$، کدام است؟

۱) $\frac{1}{e}$

۲) e

۳) $\frac{1}{2e}$

۴) $2e$

۱۲۸- فرض‌کنید $S_n = \int_1^2 e^{x^2}\sin(nx)dx$، $\lim_{n\to+\infty} S_n$، کدام است؟

۱) ۰

۲) ۱

۳) e^4-e

۴) حد ندارد

۱۲۹- فرض‌کنید $f(x) = \int_1^x \frac{\ln t}{1+t}dt$؛ که $x>0$. در این صورت $f(2)+f(\frac{1}{2})$، کدام است؟

۱) $\ln 2$

۲) $\frac{1}{2}\ln 2$

۳) $(\ln 2)^2$

۴) $\frac{1}{2}(\ln 2)^2$

۱۳۰- در مورد همگرایی و واگرایی سری‌های $\sum_{n=1}^{+\infty}\frac{(-1)^{\left[\frac{n}{3}\right]}}{n}$ و $\sum_{n=1}^{+\infty} ne^{-\sqrt{n}}$، به‌ترتیب کدام مورد صحیح است؟

۱) واگرا ـ همگرا

۲) واگرا ـ واگرا

۳) همگرا ـ همگرا

۴) همگرا ـ واگرا

www.isijournal.net

www.isijournal.net

۱۳۱- خط مماس بر منحنی پارامتری $\begin{cases} x = e^{\sqrt{t}} \\ y = t - \ln t^{۲} \end{cases}$، در نقطهٔ $t = ۱$، واقع بر منحنی، محور xها را در نقطه‌ای با کدام طول قطع می‌کند؟

۱) -۳

۲) $-\frac{۳}{۲}e$

۳) ۳

۴) $\frac{۳}{۲}e$

۱۳۲- فرض‌کنید $\lim_{(x,y)\to(۰,۰)} \frac{x+y}{\sin x + \sin y} = A$ و همچنین $\lim_{(x,y)\to(۰,۰)} \frac{\sin(x^{۲}) - x^{۲}}{x^{۲} + y} = B$ ، کدام گزینه در مورد A و B صحیح است؟

۱) A وجود ندارد و $B = ۰$

۲) $A = ۱$ و B وجود ندارد.

۳) A و B وجود ندارند.

۴) $A = ۱$ و $B = ۰$

۱۳۳- فرض‌کنید R ناحیهٔ محدود به چهارضلعی با رئوس $(۰,۰)$، $(۱,۲)$، $(۲,۱)$ و $(۳,۳)$ می‌باشد. مقدار انتگرال زیر، برابر کدام است؟

$$\iint_R \frac{e^{۲x-y}}{۱ - ۲x + ۴y} dA$$

۱) $\frac{۱}{۳}(\ln\sqrt{۷})(e^{۳} + ۱)$

۲) $(\ln\sqrt{۷})(e^{۳} - ۱)$

۳) $\frac{۱}{۳}(\ln\sqrt{۷})(e^{۳} - ۱)$

۴) $(\ln\sqrt{۷})(e^{۳} - ۱)$

۱۳۴- فرض‌کنید W ناحیهٔ درون $(۳x - ۲y + z)^{۲} + (۳x + ۲y)^{۲} + z^{۲} = ۹$ باشد. مقدار انتگرال سه‌گانهٔ زیر کدام است؟

$$\iiint_W dxdydz$$

۱) ۳π

۲) $\frac{۷\pi}{۲}$

۳) $\frac{۵\pi}{۲}$

۴) ۴π

www.isijournal.net

۱۳۵- از تقاطع صفحهٔ $x+y+2z=2$ و مخروط $z=x^2+y^2$ ناحیه‌ای بیضی‌شکل حاصل می‌شود. اگر A و B به ترتیب نزدیک‌ترین و دورترین نقطهٔ این بیضی از مبدأ باشد، فاصلهٔ A از B کدام است؟

۱) $\frac{2\sqrt{2}}{3}$

۲) $\frac{3\sqrt{2}}{2}$

۳) $\frac{3\sqrt{3}}{2}$

۴) $\frac{2\sqrt{3}}{3}$

۱۳۶- مقدار $\oint_C \vec{F}.\overrightarrow{dr}$، کدام است؟ اگر $F=(e^{x^2}+y, \sin y^2 - z, z^5 - 2x)$ و C، منحنی فصل‌مشترک استوانهٔ $x^2+y^2=2$ و صفحهٔ $3x+3y+z=4$ باشد، که در جهت مثلثاتی طی‌شده است.

۱) 2π

۲) 4π

۳) 8π

۴) 16π

۱۳۷- فرض‌کنید کرهٔ S به شعاع a بالای صفحهٔ xy قرار دارد و در مبدأ مختصات بر صفحهٔ xy مماس است. کدام‌یک از انتگرال‌های زیر حجم قسمتی از کره را که بالای صفحهٔ $z=a$ قرار دارد، نشان می‌دهد؟

۱) $\int_0^{2\pi}\int_0^{\frac{\pi}{4}}\int_{a\sec\phi}^{2a\cos\phi} \rho^2 \sin\phi \, d\rho \, d\phi \, d\theta$

۲) $\int_0^{2\pi}\int_0^{\frac{\pi}{4}}\int_{a\sin\phi}^{2a\cos\phi} \rho^2 \sin\phi \, d\rho \, d\phi \, d\theta$

۳) $\int_0^{2\pi}\int_0^{\frac{\pi}{4}}\int_{a\cos\phi}^{2a\sec\phi} \rho^2 \sin\phi \, d\rho \, d\phi \, d\theta$

۴) $\int_0^{2\pi}\int_0^{\frac{\pi}{4}}\int_{a\sin\phi}^{2a\sec\phi} \rho^2 \sin\phi \, d\rho \, d\phi \, d\theta$

www.isijournal.net

www.isijournal.net

۱۳۸- فرض‌کنید $\vec{F}=(\cos x^3+(y+z)^2, y^4+xz, 1+xz)$ و S بخشی از کرهٔ $x^2+y^2+(z-1)^2=5$ برای $z>0$ باشد. شار رو به خارج $\vec{F}$ روی سطح S کدام است؟

۱) 3π

۲) 4π

۳) 5π

۴) 6π

۱۳۹- فرض‌کنید S سطح نیم‌کرهٔ $x^2+y^2+z^2=9$ برای $z>0$ و $\vec{N}$ بردار قائم یکهٔ رو به خارج رویهٔ S باشد. اگر $\vec{F}=(2x+yz, y+xz, 2+z)$، آنگاه مقدار $\iint_S \vec{F}.\vec{N}ds$ ، کدام است؟

۱) 162π

۲) 164π

۳) 92π

۴) 90π

۱۴۰- مقدار $\int_C \frac{x^5+x^3y^2-3y}{x^2+y^2}dx+\frac{yx^2+y^3+3x}{x^2+y^2}dy$ ، کدام است؟ هرگاه C منحنی $x^4+y^4=1$ در جهت مثلثاتی باشد.

۱) 0

۲) 2π

۳) 4π

۴) 6π

www.isijournal.net

اقتصاد عمومی(۱ و ۲):

۱۴۱- درصورتی‌که منحنی تقاضا و عرضه عادی باشد، گرفتن مالیات از هر واحد تولید، کدام مورد را سبب می‌شود؟

۱) منحنی عرضه به سمت راست و پایین منتقل می‌شود، قیمت کاهش و مقدار افزایش می‌یابد.

۲) منحنی عرضه به سمت چپ و بالا انتقال می‌یابد، قیمت افزایش و مقدار کاهش می‌یابد.

۳) منحنی تقاضا به سمت چپ و پایین انتقال می‌یابد و قیمت و مقدار افزایش می‌یابد.

۴) منحنی تقاضا ثابت باقی‌می‌ماند و قیمت و مقدار افزایش می‌یابد.

۱۴۲- بهترین سطح تولید برای انحصارگر تولیدی، کدام است؟

۱) $MR < MC$

۲) $MR > MC$

۳) $MR = AC$

۴) $MR = MC$

www.isijournal.net

۱۴۳- شرط تعادل مصرف‌کننده، چیست؟

۱) رضایت خاطر نهایی مصرف همهٔ کالاها برابر هم و مقدار دترمینان هشین حاشیه‌دار از مشتق‌های دوم جزئی تابع رضایت خاطر او، مثبت باشد.

۲) رضایت خاطر نهایی مصرف همهٔ کالاها برابر هم و مقدار دترمینان هشین حاشیه‌دار از مشتق‌های دوم جزئی تابع رضایت خاطر او، منفی باشد.

۳) برای هر کالایی که در سبد مصرفی او قرار دارد، کم‌ترین هزینهٔ ممکن را پرداخت کند؛ تا جمع هزینه‌های او کمینه شود.

۴) رضایت خاطر او از مصرف هر یک از کالاهایی که در سبد مصرف او قرار دارد، به بیشترین مقدار ممکن برسد.

۱۴۴- اگر شیب منحنی بی‌تفاوتی مصرف‌کننده برای هزینه‌های زندگی این جهان و هزینه در راه خدا برابر $\frac{Bf'x_3}{f'x_1}$ و x_1 هزینهٔ زندگی این جهان و x_3 هزینه در راه خدا و B نشان‌دهندهٔ اندازه یا درجهٔ ایمان فرد باشد، آنگاه با افزایش B، کدام مورد اتفاق می‌افتد؟

۱) قدرمطلق شیب منحنی بی‌تفاوتی، افزایش می‌یابد.

۲) قدرمطلق شیب منحنی بی‌تفاوتی، کاهش می‌یابد.

۳) نقطهٔ تعادل مصرف‌کننده، تغییر نمی‌کند.

۴) نقطهٔ تعادل مصرف‌کننده، به‌سمت محور x_1 می‌رود.

۱۴۵- تابع مطلوبیت فردی به صورت $U = x^2y^2$ و درآمد او ۲۰۰ واحد است. اگر این شخص در حالت تعادل ۲ واحد از کالای x و ۴ واحد از کالای y مصرف کند، قیمت این دو کالا چقدر است؟

۱) $P_x = 25$ ، $P_y = 50$

۲) $P_x = 50$ ، $P_y = 25$

۳) $P_x = 25$ ، $P_y = 12.5$

۴) $P_x = 50$ ، $P_y = 0$

www.isijournal.net

www.isijournal.net

۱۴۶- تابع مطلوبیت شخصی که دو نوع کالا در مجموعهٔ مصرف خود دارد، به‌صورت $U(x_1,x_2)=5^{x_1x_2}$ می‌باشد. این شخص با ۱۰۰۰۰ تومان، چه سبدی از کالا را برای مصرف انتخاب می‌کند؟

۱) $\begin{cases} x_1=75 \\ x_2=75 \end{cases}$

۲) $\begin{cases} x_1=150 \\ x_2=75 \end{cases}$

۳) $\begin{cases} x_1=100 \\ x_2=50 \end{cases}$

۴) $\begin{cases} x_1=200 \\ x_2=0 \end{cases}$

۱۴۷- فرض‌کنید در صنعتی درحال‌حاضر ۱۰۰ بنگاه وجود دارد؛ که تابع هزینهٔ هر کدام از این بنگاه‌ها یکسان و به‌صورت $C=0/2y^2+4y+10$ می‌باشد. اگر تقاضای بازار برای محصول این صنعت $D=2000-50P$ باشد، قیمت تعادلی محصول در این جامعه، کدام است؟

۱) $P=5$

۲) $P=10$

۳) $P=15$

۴) $P=20$

۱۴۸- با توجه به رابطهٔ زیر، کدام گزینه صحیح است؟

$$Q_x^D=-2P_x+3P_y-4P_z-I$$

I درآمد، P_i قیمت کالای i است.

۱) کالای x و z جانشین هستند و کالای x لوکس است.

۲) کالای x و y مکمل هستند و کالای x پست است.

۳) کالای x و y جانشین هستند و کالای x لوکس است.

۴) کالای x و z مکمل هستند و کالای x پست است.

www.isijournal.net

www.isijournal.net

۱۴۹- بنگاهی از سه‌نوع نهاده استفاده و یک‌نوع محصول تولید می‌کند. تابع‌تولید این بنگاه به‌صورت $y = x_1^{\frac{1}{4}} x_2^{\frac{1}{4}} x_3^{\frac{1}{4}}$ می‌باشد. اگر قیمت هر واحد نهاده یک، دو و سه به ترتیب ۱، ۲ و ۴ هزار تومان باشد، این بنگاه برای تولید ۸ واحد محصول، از چه ترکیبی از نهاده استفاده می‌کند؟

۱) $\begin{cases} x_1 = 16 \\ x_2 = 16 \\ x_3 = 16 \end{cases}$

۲) $\begin{cases} x_1 = 8 \\ x_2 = 16 \\ x_3 = 32 \end{cases}$

۳) $\begin{cases} x_1 = 32 \\ x_2 = 16 \\ x_3 = 8 \end{cases}$

۴) $\begin{cases} x_1 = 24 \\ x_2 = 8 \\ x_3 = 32 \end{cases}$

۱۵۰- در صنعتی، دو تولیدکنندهٔ انحصاری وجود دارد (انحصار دوجانبه: Duopoly) و سود هر یک به تولید خود و تولید رقیب بستگی دارد. توابع‌سود به ترتیب زیر است:

$$\pi_1 = 24q_1 - q_1^2 - 2q_2^2 - 8$$
$$\pi_2 = 30q_1 - 3q_2^2 - 2q_1 - 9$$

طبق راه‌حل کورنو، سود حداکثر هریک چقدر است؟

۱) $\pi_1 = 0$ ، $\pi_2 = 0$

۲) $\pi_1 = 86$ ، $\pi_2 = 51$

۳) $\pi_1 = 117$ ، $\pi_2 = 32$

۴) $\pi_1 = 128$ ، $\pi_2 = 149$

۱۵۱- اگر در یک کشور، درآمد ملی قابل‌تصرف ۱۲۵۰ واحد و مصرف ۱۰۰۰ واحد باشد، آنگاه:

۱) میل متوسط به مصرف، ۰/۸ است.

۲) میل نهایی به مصرف، ۰/۸ است.

۳) میل نهایی به مصرف، بیش از میل متوسط به مصرف است.

۴) میل متوسط به مصرف، بیش از میل نهایی به مصرف است.

www.isijournal.net

www.isijournal.net

۱۵۲- برای مقابله با رکود، کدام سیاست مناسب‌تر است؟

۱) افزایش پس‌انداز

۲) افزایش حجم پول

۳) کاهش مالیات

۴) کاهش مخارج دولت

۱۵۳- رابطهٔ مبادلهٔ یک کشور، در کدام گزینه درست تعریف‌شده است؟

۱) اختلالات حجم صادرات یک کشور به حجم واردات آن

۲) اختلاف بین قیمت کالاهای صادراتی و وارداتی یک کشور

۳) نسبت قیمت کالاهای صادراتی به وارداتی

۴) نسبت ارزش صادرات یک کشور به ارزش واردات آن

۱۵۴- کدام سیاست در برنامهٔ توسعهٔ یک کشور برای توزیع درآمد، با مبانی اسلامی سازگارتر است؟

۱) سیاستی که موجب بشود هیچ ثروت بزرگی برای هیچ‌کس در جامعه فراهم نشود.

۲) سیاستی که موجب افزایش درآمد فقیران و کاهش درآمد ثروتمندان بشود.

۳) سیاستی که موجب ایجاد درآمد به اندازهٔ استحقاق برای هر فرد بشود.

۴) سیاستی که موجب برابری درآمد همهٔ افراد بشود.

۱۵۵- در اقتصاد کلان، ضریب فزایندهٔ پولی، برابر کدام است؟

۱) $\frac{\text{تولید ناخالص ملی}}{\text{حجم پول}}$ ۲) $\frac{\text{درآمد ملی}}{\text{پایهٔ پولی}}$ ۳) $\frac{\text{حجم نقدینگی}}{\text{حجم پایهٔ پولی}}$ ۴) $\frac{۱}{\text{درصد ذخیرهٔ قانونی}}$

۱۵۶- در مدل IS-LM، با اجرای یک سیاست پولی، درآمد ملی تعادلی افزایش‌یافته است. کدام گزینه می‌تواند نشان‌دهندهٔ این سیاست باشد؟

۱) باز خرید اوراق قرضه در بازار انجام‌شده است.

۲) دولت مخارج خود را افزایش‌داده است.

۳) مالیات‌ها کاهش‌یافته است.

۴) نرخ ذخیرهٔ قانونی افزایش‌یافته است.

۱۵۷- در مدل ۴۵ درجه، اگر سطر درآمد اولیه برابر با ۱۰۰۰، ضریب فزایندهٔ نرخ مالیات برابر ۱۲۰۰۰ و ضریب فزایندهٔ مخارج دولت برابر با ۴ باشد، آنگاه نرخ مالیات برابر چند درصد است؟

۱) ۲۵

۲) ۴۰

۳) ۵۰

۴) ۷۵

www.isijournal.net

www.isijournal.net

۱۵۸- در سال ۱۳۸۶ مقدار GNP اسمی (جاری) کشور ۱۰۰ هزار میلیارد تومان بوده و این مقدار در سال ۱۳۹۴ به میزان ۲۷۰ هزار میلیارد تومان افزایش‌یافته است. اگر شاخص سطح عمومی قیمت‌ها برای سال ۱۳۸۶ برابر با ۱۰۰ فرض شود، و این شاخص برای سال ۱۳۹۴ به رقم ۱۸۰ افزایش یابد، در فاصلهٔ سال‌های ۱۳۸۶ تا ۱۳۹۴، GNP حقیقی (واقعی) چند درصد افزایش‌داشته است.

۱) ۳۷

۲) ۵۰

۳) ۸۰

۴) ۱۳۰

۱۵۹- کدام گزینه، صحیح‌تر است؟

۱) در محاسبات مربوط به حساب‌های ملی و مقایسهٔ «تولید ناخالص ملی» GPN کشورها، یکی از دلایل بروز اختلاف فاحش بین ارقام GNP بین کشورها، تفاوت سطح قیمت‌ها می‌باشد.

۲) «کارمزد احتسابی» درآمد حاصل از «حساب‌های جاری و دیداری» است که بانک‌ها برای مشتریان خود باز می‌نمایند، و در محاسبهٔ GNP لحاظ نمی‌گردد.

۳) «پرداخت‌های انتقالی» که شامل کمک، هدیه، انفاق یک‌خانوار به خانوار دیگر می‌باشد، در محاسبهٔ GNP لحاظ می‌گردد.

۴) کالاهایی که در دورهٔ زمانی GNP محاسبه می‌گردد، تولیدنشده باشند، در محاسبهٔ GNP لحاظ می‌گردد.

۱۶۰- اگر در یک مدل سه‌بخشی، تابع‌مصرف به‌صورت $C = ۱۲۰۰ + ۰/۸۲d$، تابع‌مالیات به‌صورت $T = ۱۲۵ + ۰/۵۲$، مخارج دولت برابر ۱۰۰۰ واحد و سرمایه‌گذاری به‌صورت مستقل و برابر ۱۵۰۰ واحد فرض شود، درآمدهای تعادلی و ضریب تکاثر مصرف مستقل، چقدر است؟

۱) $y = ۴۰۰۰$ $k_a = \frac{۱۰}{۶}$

۲) $y = ۶۰۰۰$ $k_a = \frac{۱۰}{۲}$

۳) $y = ۴۰۰۰$ $k_a = \frac{۱۰}{۲}$

۴) $y = ۶۰۰۰$ $k_a = \frac{۱۰}{۶}$

اصول مدیریت و تئوری سازمان:

۱۶۱- زمانی که تصمیم‌گیرنده هیچ اطلاعاتی در مورد نتایج حاصل از تصمیم ندارد، اصطلاحاً چه شرایطی وجود دارد؟

۱) ریسک ۲) عدم اطمینان

۳) ابهام ۴) اطمینان

۱۶۲- کدام نوع تغییر، یک شیوهٔ عمل جدید برای سازمان ارائه می‌کند؟

۱) انطباقی ۲) ابداعی

۳) بنیادین ۴) تزریقی - تکمیلی

www.isijournal.net

www.isijournal.net

۱۶۳- در رویهٔ مستقیم از روش‌های رسمی مسئله‌یابی، تشخیص‌دهندهٔ مسئله، کدام است؟

۱) ارباب‌رجوع ۲) کارکنان

۳) مدیر ۴) مافوق

۱۶۴- واحد حسابداری در یک سازمان، چه‌نوع واحدی است؟

۱) ستادی تخصصی ۲) ستادی شخصی

۳) ستادی عمومی ۴) صفی عمومی

۱۶۵- برای سازمان‌هایی که فعالیت‌های فنی و پیچیدهٔ متعددی را انجام می‌دهند (مانند سازمان‌های تحقیقاتی)، کدام ساختار سازمانی مناسب‌تر است؟

۱) گروه‌های متداخل ۲) طراحی فرایندی

۳) ویژهٔ موقت ۴) ماتریسی

۱۶۶- قسمت‌بندی سازمان برحسب SBU، در چه مواردی و در چه سطحی از سازمان انجام می‌شود؟

۱) در مواردی که برنامه‌ریزی مختلف، در میانهٔ سازمان انجام می‌گیرد.

۲) در مواردی که تصمیم‌گیری‌های گروهی، در قسمت بالای سازمان انجام می‌شود.

۳) در مواردی که کارهای تحقیقاتی، در قسمت بالای سازمان انجام می‌شود.

۴) در مواردی که قسمت دارای استقلال باشد، در میانهٔ سازمان انجام می‌شود.

۱۶۷- تحدید اختیارات مدیر فروش یک‌بخش به حداکثر ۱۰ درصد تخفیف، جزو کدام نوع از برنامه‌هاست؟

۱) استراتژی ۲) خط‌مشی

۳) رویه ۴) قوانین

۱۶۸- اثر «Pygmalion» مربوط به کدام گزینه است؟

۱) اثرات توجه و حمایت از کارکنان سازمان ۲) اثرات کاغذبازی در سازمان

۳) تعهد به انجام‌کار در کوتاه‌مدت ۴) خطر انعطاف‌ناپذیری در برنامه‌ریزی

۱۶۹- در مدیریت، کنترل پیش‌خورد، مربوط به کنترل چه متغیرهایی است و چه کاربردهایی دارد؟

۱) نتایج - ترازنامهٔ سازمان ۲) فعالیت‌های جاری - کنترل کیفیت

۳) کنترل پیشگام - کنترل سیبرنتیک ۴) منابع - کنترل موجودی

۱۷۰- مسئلهٔ اساسی فردریک تیلور پدر مدیریت علمی، کدام است؟

۱) افزایش کارایی ۲) توجه به موضوع تظاهر به کار

۳) تعیین بهترین زمان انجام‌کار ۴) تقسیم کار بین کار سرپرستی و کار کارگری

۱۷۱- در مورد استراتژی‌های مدیریت، اهمیت و نقش فرد در تغییر و اجرای وظایف، مربوط به کدام دیدگاه می‌باشد؟

۱) انسان اجتماعی ۲) انسان پیچیده

۳) انسان خودیاب ۴) انسان عقلانی - اقتصادی

۱۷۲- در روش گوردون (راه‌حل‌جویی قیاسی غیرمستقیم):

۱) جهت ایجاد خلاقیت، موضوع اصلی را مطرح نمی‌کنند.

۲) حملهٔ سریع به یک مسئله، توسط مغزهای گوناگون صورت‌می‌گیرد.

۳) گروه اصلی به گروه‌های کوچکتر ۶-۵ نفره تقسیم‌می‌شود.

۴) همهٔ حالات ممکن مطرح و بررسی می‌شود.

www.isijournal.net

www.isijournal.net

۱۷۳- کدام گزینه، مزایای سازمان برمبنای وظیفه است؟

۱) ایجاد حوزه‌های قوی و تخصصی
۲) ایجاد واحدهای غیرمتمرکز
۳) تصمیم‌گیری و خط‌مشی‌گذاری سریع
۴) دادن پاسخ سریع به تغییرات محیط

۱۷۴- زمانی که مدیران، کارکنان را نادان، تنبل و غیرقابل اعتماد بدانند، چه نوع ساخت سازمانی را انتخاب می‌کنند؟

۱) با بیش از هفت سطح
۲) بلند
۳) تخت
۴) متوسط

۱۷۵- محدودشدن حیطهٔ نظارت، منجر به کدام مورد می‌شود؟

۱) تسطیح ساختار سازمانی
۲) کاهش تمرکز
۳) کاهش سطوح سازمانی
۴) مرتفع‌شدن ساختارسازمانی

۱۷۶- کدام‌یک از وظایف مدیران، با «برنامه‌ریزی» رابطه‌ای نزدیک و تنگاتنگ دارد؟

۱) بسیج منابع
۲) سازماندهی
۳) کنترل و نظارت
۴) هدایت و رهبری

۱۷۷- چهارنقش مدیر در نظریهٔ نقش‌های مدیریتی آدیزس، کدام است؟

۱) تولیدی، اجرایی، ابداعی، ترکیبی
۲) تولیدی، بازرگانی، مالی، ایمنی
۳) متقابل شخصی، اطلاعاتی، تصمیم‌گیری، مالی
۴) عملیاتی، کنترلی، سازماندهی، برنامه‌ریزی

۱۷۸- بر اساس کدام قانون در مدیریت، کارها گسترش می‌یابند تا این‌که زمان درنظرگرفته‌شده برای تکمیل خود را اشغال کنند؟

۱) اصل پارتو
۲) اصل هم‌افزایی
۳) قانون پارکینسون
۴) قوانین مورفی

۱۷۹- در کدام سبک مدیریتی لیکرت، سازمان غیررسمی مقاومت جزئی در برابر اهداف سازمان رسمی دارد؟

۱) یک لیکرت (آمرانه)
۲) دو لیکرت (دلسوزانه)
۳) سه لیکرت (مشاوره‌ای)
۴) چهار لیکرت (روابط انسانی)

۱۸۰- اصلی که هر نوع ارتباط رسمی از طریق خط‌فرمان صورت‌می‌گیرد و وحدت مدیریت را ممکن می‌سازد، اشاره به کدام اصل فایول (تئوری مدیریت اداری) دارد؟

۱) تمرکز
۲) سلسله‌مراتب
۳) وحدت فرماندهی
۴) وحدت مدیریت

www.isijournal.net

www.isijournal.net

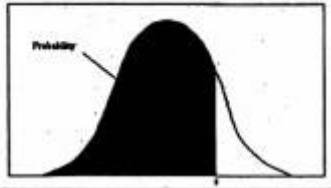

سطح زیر منحنی نرمال استاندارد

z	0.0	.01	.02	.03	.04	.05	.06	.07	.08	.09
0.0	.5000	.5040	.5080	.5120	.5160	.5199	.5239	.5279	.5319	.5359
0.1	.5398	.5438	.5478	.5517	.5557	.5596	.5636	.5675	.5714	.5753
0.2	.5793	.5832	.5871	.5910	.5948	.5987	.6026	.6064	.6103	.6141
0.3	.6179	.6217	.6255	.6293	.6331	.6368	.6406	.6443	.6480	.6517
0.4	.6554	.6591	.6628	.6664	.6700	.6736	.6772	.6808	.6844	.6879
0.5	.6915	.6950	.6985	.7019	.7054	.7088	.7123	.7157	.7190	.7224
0.6	.7257	.7291	.7324	.7357	.7389	.7422	.7454	.7486	.7517	.7549
0.7	.7580	.7611	.7642	.7673	.7704	.7734	.7764	.7794	.7823	.7852
0.8	.7881	.7910	.7939	.7967	.7995	.8023	.8051	.8078	.8106	.8133
0.9	.8159	.8186	.8212	.8238	.8264	.8289	.8315	.8340	.8365	.8389
1.0	.8413	.8438	.8461	.8485	.8508	.8531	.8554	.8577	.8599	.8621
1.1	.8643	.8665	.8686	.8708	.8729	.8749	.8770	.8790	.8810	.8830
1.2	.8849	.8869	.8888	.8907	.8925	.8944	.8962	.8980	.8997	.9015
1.3	.9032	.9049	.9066	.9082	.9099	.9115	.9131	.9147	.9162	.9177
1.4	.9192	.9207	.9222	.9236	.9251	.9265	.9279	.9292	.9306	.9319
1.5	.9332	.9345	.9357	.9370	.9382	.9394	.9406	.9418	.9429	.9441
1.6	.9452	.9463	.9474	.9484	.9495	.9505	.9515	.9525	.9535	.9545
1.7	.9554	.9564	.9573	.9582	.9591	.9599	.9608	.9616	.9625	.9633
1.8	.9641	.9649	.9656	.9664	.9671	.9678	.9686	.9693	.9699	.9706
1.9	.9713	.9719	.9726	.9732	.9738	.9744	.9750	.9756	.9761	.9767
2.0	.9772	.9778	.9783	.9788	.9793	.9798	.9803	.9808	.9812	.9817
2.1	.9821	.9826	.9830	.9834	.9838	.9842	.9846	.9850	.9854	.9857
2.2	.9861	.9864	.9868	.9871	.9875	.4878	.9881	.9884	.9887	.9890
2.3	.9893	.9896	.9898	.9901	.9904	.9906	.9909	.9911	.9913	.9916
2.4	.9918	.9920	.9922	.9925	.9927	.9929	.9931	.9932	.9934	.9936
2.5	.9938	.9940	.9941	.9943	.9945	.9946	.9948	.9949	.9951	.9952
2.6	.9953	.9955	.9956	.9957	.9959	.9960	.9961	.9962	.9963	.9964
2.7	.9965	.9966	.9967	.9968	.9969	.9970	.9971	.9972	.9973	.9974
2.8	.9974	.9975	.9976	.9977	.9977	.9978	.9979	.9979	.9980	.9981
2.9	.9981	.9982	.9982	.9983	.9984	.9984	.9985	.9985	.9986	.9986
3.0	.9987	.9987	.9987	.9988	.9988	.9989	.9989	.9989	.9990	.9990
3.1	.9990	.9991	.9991	.9991	.9992	.9992	.9992	.9992	.9993	.9993
3.2	.9993	.9993	.9994	.9994	.9994	.9994	.9994	.9995	.9995	.9995
3.3	.9995	.9995	.9995	.9996	.9996	.9996	.9996	.9996	.9996	.9997
3.4	.9997	.9997	.9997	.9997	.9997	.9997	.9997	.9997	.9997	.9998

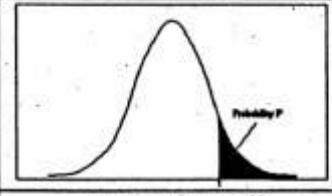

مقادیر بحرانی توزیع t

df	.10	.05	.025	.01	.005
1	3.078	6.314	12.71	31.82	63.66
2	1.886	2.920	4.303	6.965	9.925
3	1.638	2.353	3.182	4.541	5.841
4	1.533	2.132	2.776	3.747	4.604
5	1.476	2.015	2.571	3.365	4.032
6	1.440	1.943	2.447	3.143	3.707
7	1.415	1.895	2.365	2.998	3.499
8	1.397	1.860	2.306	2.896	3.355
9	1.383	1.833	2.262	2.821	3.250
10	1.372	1.812	2.228	2.764	3.169
11	1.363	1.796	2.201	2.718	3.106
12	1.356	1.782	2.179	2.681	3.055
13	1.350	1.771	2.160	2.650	3.012
14	1.345	1.761	2.145	2.624	2.977
15	1.341	1.753	2.131	2.602	2.947
16	1.337	1.746	2.120	2.583	2.921
17	1.333	1.740	2.110	2.567	2.898
18	1.330	1.734	2.101	2.552	2.878
19	1.328	1.729	2.093	2.539	2.861
20	1.325	1.725	2.086	2.528	2.845
21	1.323	1.721	2.080	2.518	2.831
22	1.321	1.717	2.074	2.508	2.819
23	1.319	1.714	2.069	2.500	2.807
24	1.318	1.711	2.064	2.492	2.797
25	1.316	1.708	2.060	2.485	2.787
26	1.315	1.706	2.056	2.479	2.779
27	1.314	1.703	2.052	2.473	2.771
28	1.313	1.701	2.048	2.467	2.763
29	1.311	1.699	2.045	2.462	2.756

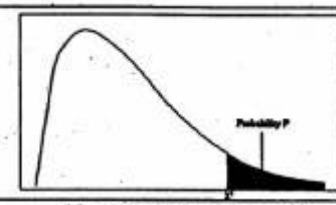

مقادیر بحرانی توزیع مربع کای

df\a	.995	.990	.975	.950	.050	.025	.010	.005
1	4E-5	0.0001	0.0009	0.0039	3.8414	5.0238	6.6349	7.879
2	0.010	0.0201	0.0506	0.1025	5.9914	7.3777	9.2103	10.596
3	0.071	0.1148	0.2158	0.3518	7.8147	9.3484	11.344	12.838
4	0.206	0.2971	0.4844	0.7107	9.4877	11.143	13.276	14.860
5	0.411	0.5543	0.8312	1.1454	11.070	12.832	15.086	16.749
6	0.675	0.8720	1.2373	1.6353	12.591	14.449	16.811	18.547
7	0.989	1.2390	1.6898	2.1673	14.067	16.012	18.475	20.277
8	1.344	1.6465	2.1797	2.7326	15.507	17.534	20.090	21.954
9	1.734	2.0879	2.7003	3.3251	16.918	19.022	21.665	23.589
10	2.155	2.5582	3.2469	3.9403	18.307	20.483	23.209	25.188
11	2.603	3.0534	3.8157	4.5748	19.675	21.920	24.724	26.756
12	3.073	3.5705	4.4037	5.2260	21.026	23.336	26.216	28.299
13	3.565	4.1069	5.0087	5.8918	22.362	24.735	27.688	29.819
14	4.074	4.6604	5.6287	6.5706	23.684	26.118	29.141	31.319
15	4.600	5.2293	6.2621	7.2609	24.995	27.488	30.577	32.801
16	5.142	5.8122	6.9076	7.9616	26.296	28.845	31.999	34.267
17	5.697	6.4077	7.5641	8.6717	27.587	30.191	33.408	35.718
18	6.264	7.0149	8.2307	9.3904	28.869	31.526	34.805	37.156
19	6.843	7.6327	8.9065	10.117	30.143	32.852	36.190	38.582
20	7.433	8.2604	9.5907	10.850	31.410	34.169	37.566	39.996
21	8.033	8.8972	10.282	11.591	32.670	35.478	38.932	41.401
22	8.642	9.5424	10.982	12.338	33.924	36.780	40.289	42.795
23	9.260	10.195	11.688	13.090	35.172	38.075	41.638	44.181
24	9.886	10.856	12.401	13.848	36.415	39.364	42.979	45.558
25	10.52	11.523	13.119	14.611	37.652	40.646	44.314	46.927
26	11.16	12.198	13.843	15.379	38.885	41.923	45.641	48.289
27	11.80	12.878	14.573	16.151	40.113	43.194	46.962	49.644
28	12.46	13.564	15.307	16.927	41.337	44.460	48.278	50.993
29	13.12	14.256	16.047	17.708	42.556	45.722	49.587	52.335
30	13.78	14.953	16.790	18.492	43.772	46.979	50.892	53.671